ДАВАЙ ПОСЧИТАЕМ

Выполнил: Иванова А.Е.

СКОЛЬКО?
ПОКАЖИ НУЖНУЮ ЦИФРУ

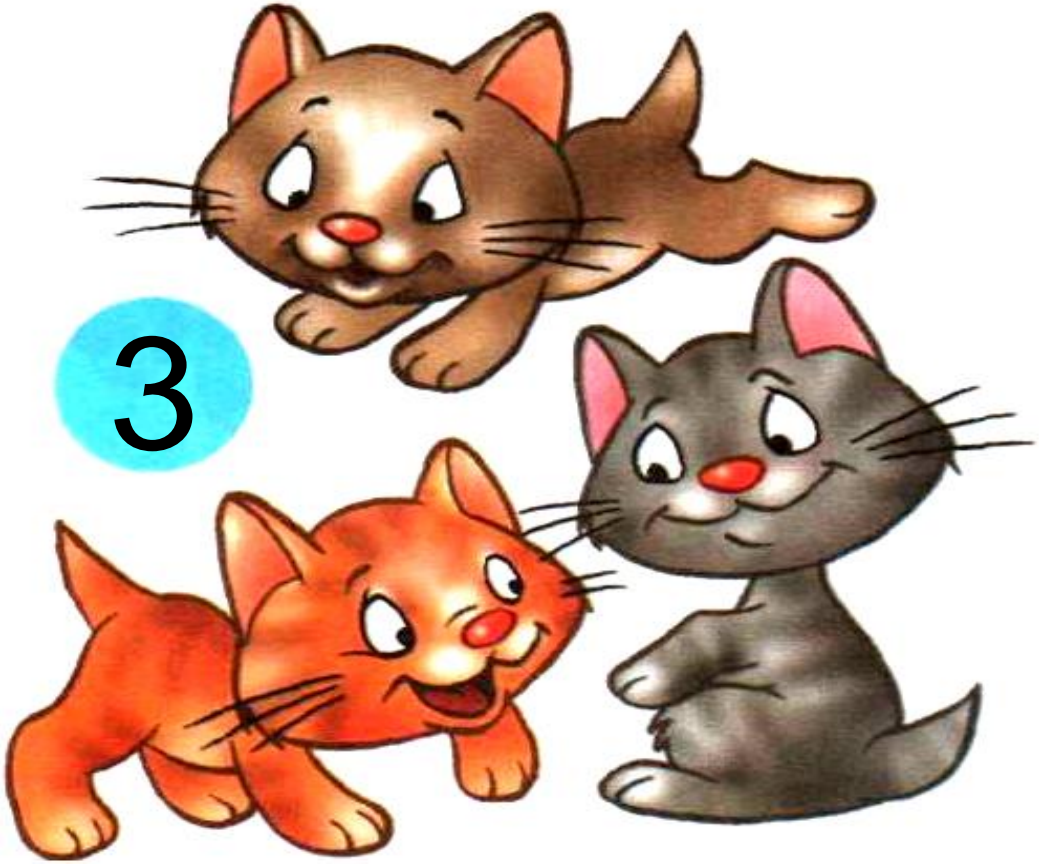

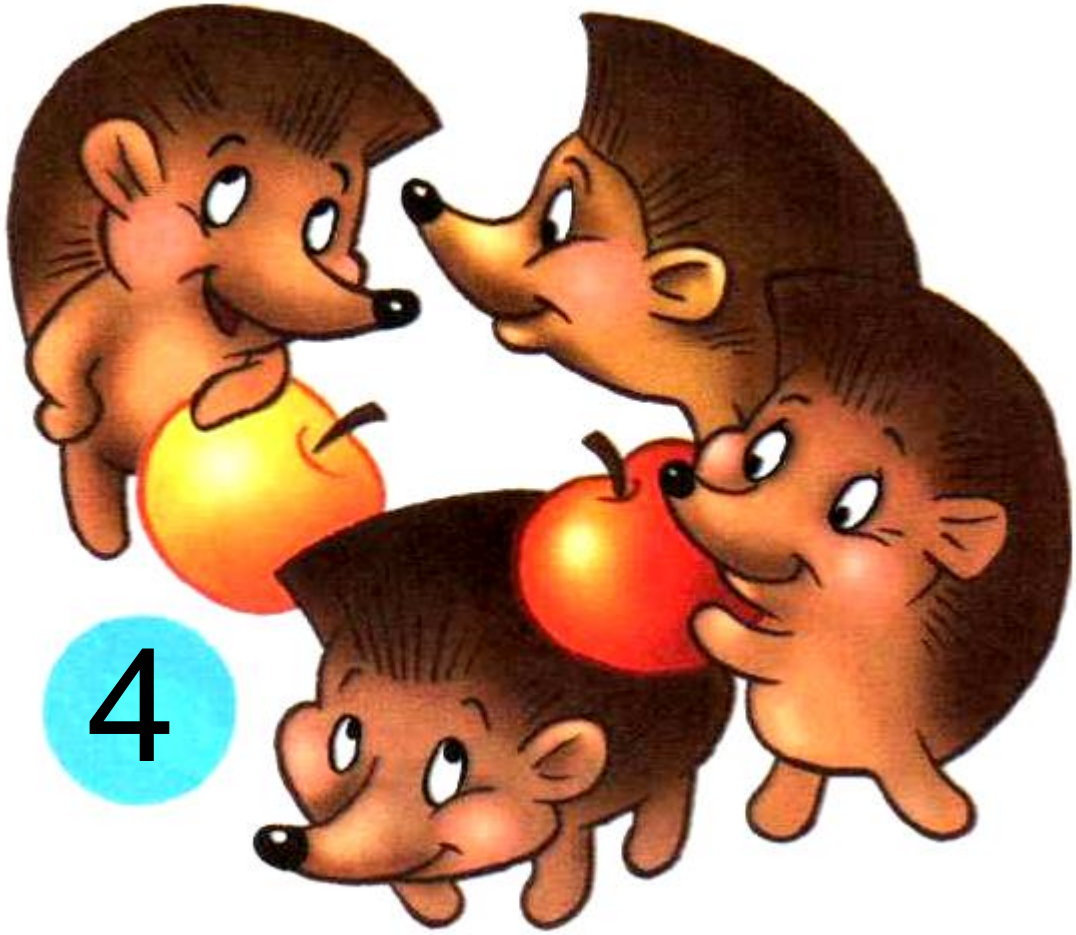
4

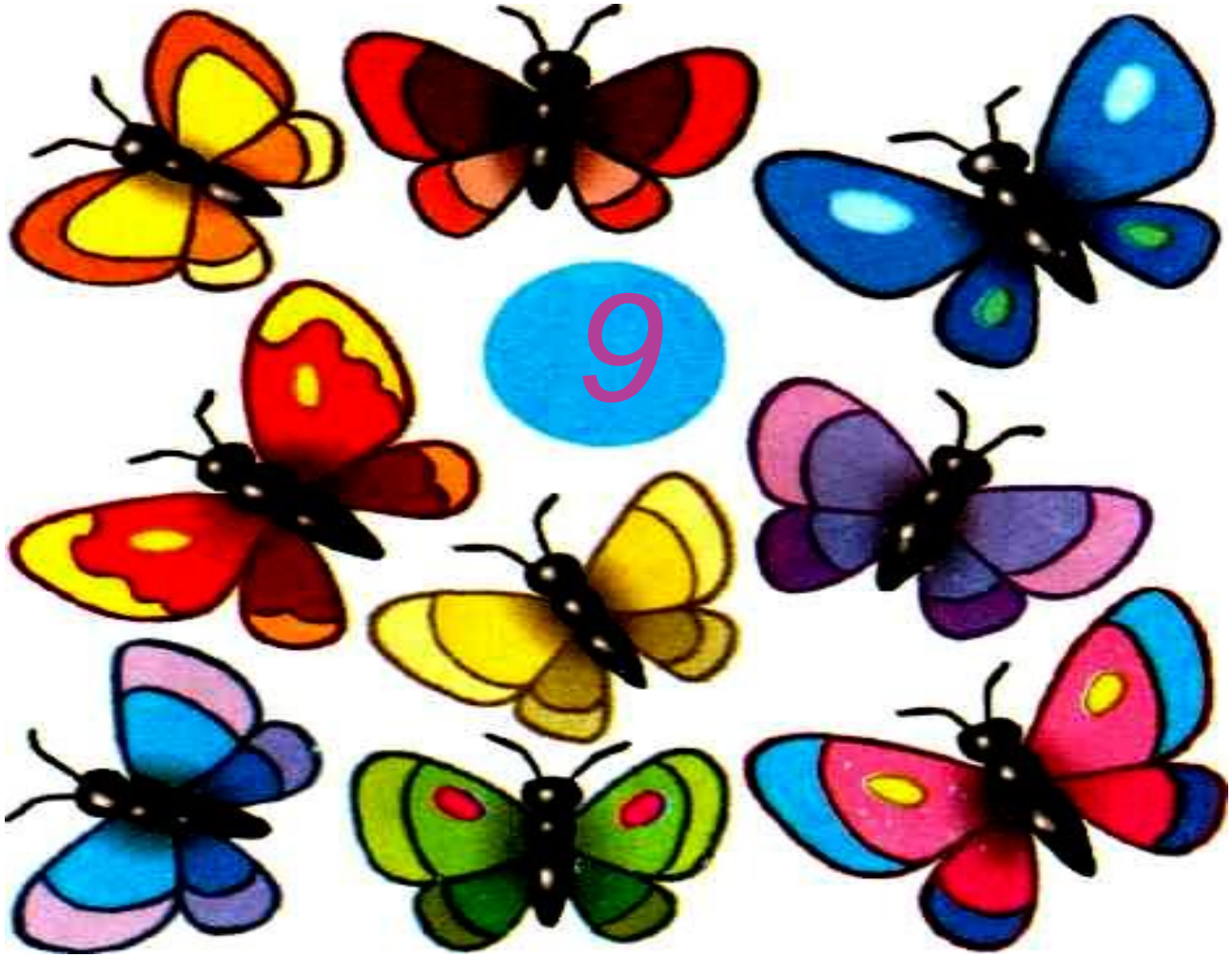
9

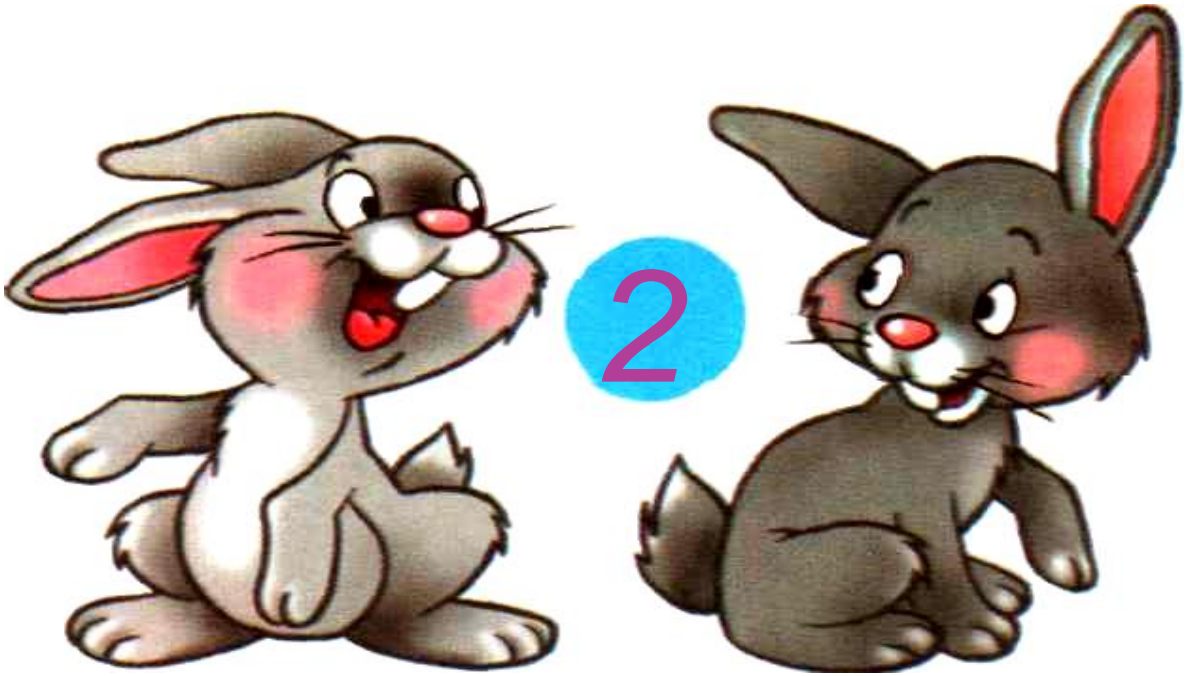
2

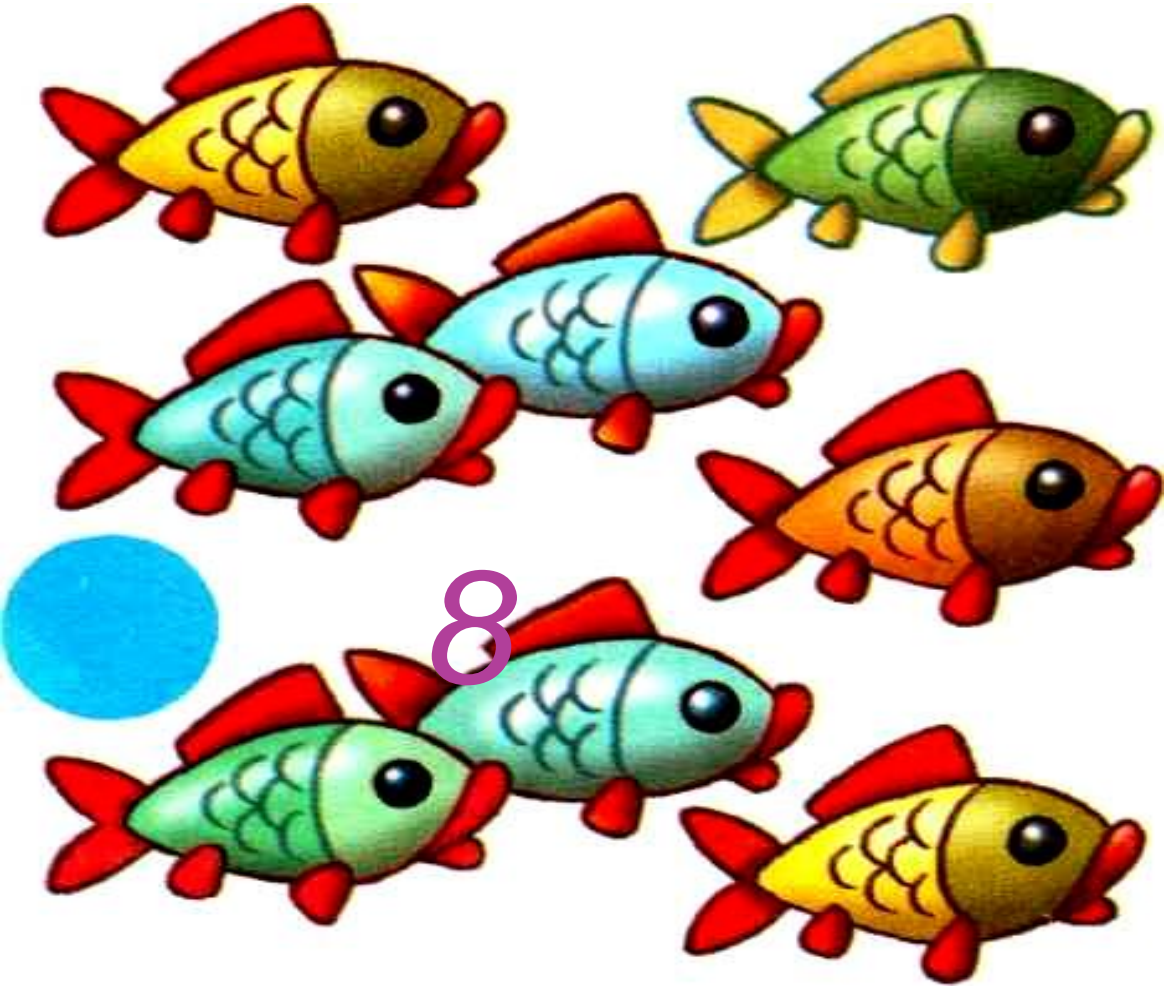
8

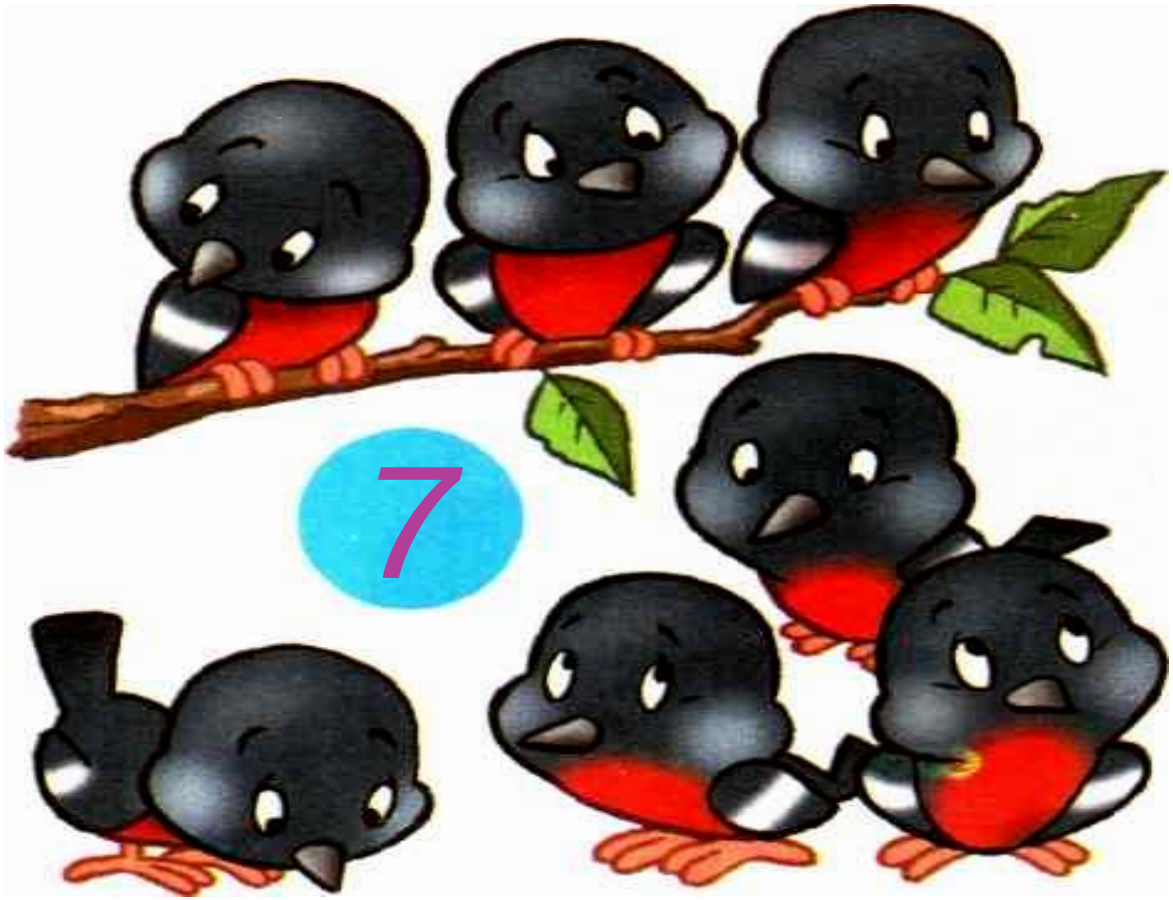
7

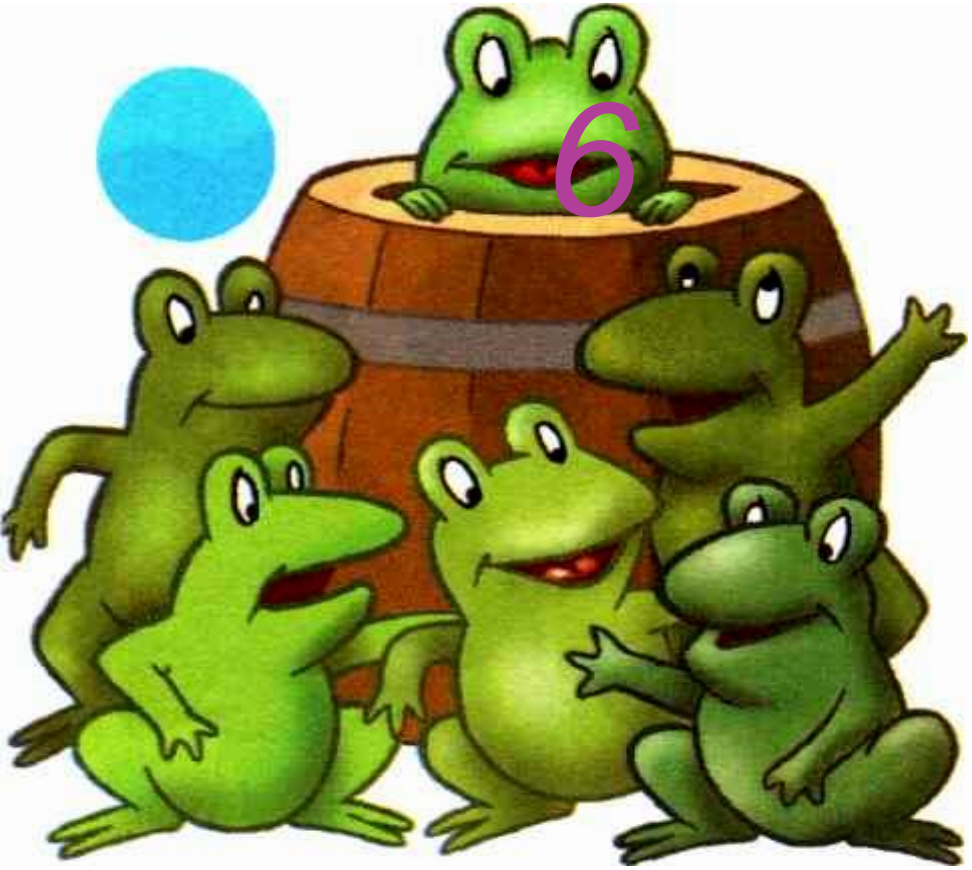
6

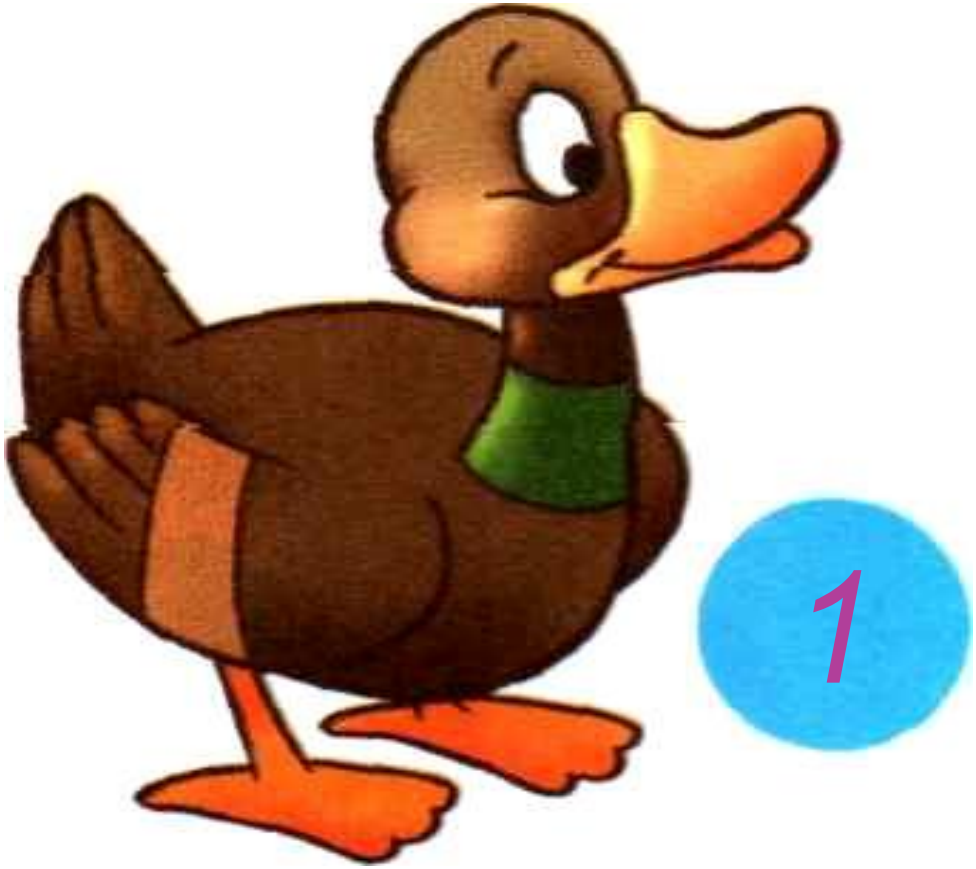
1

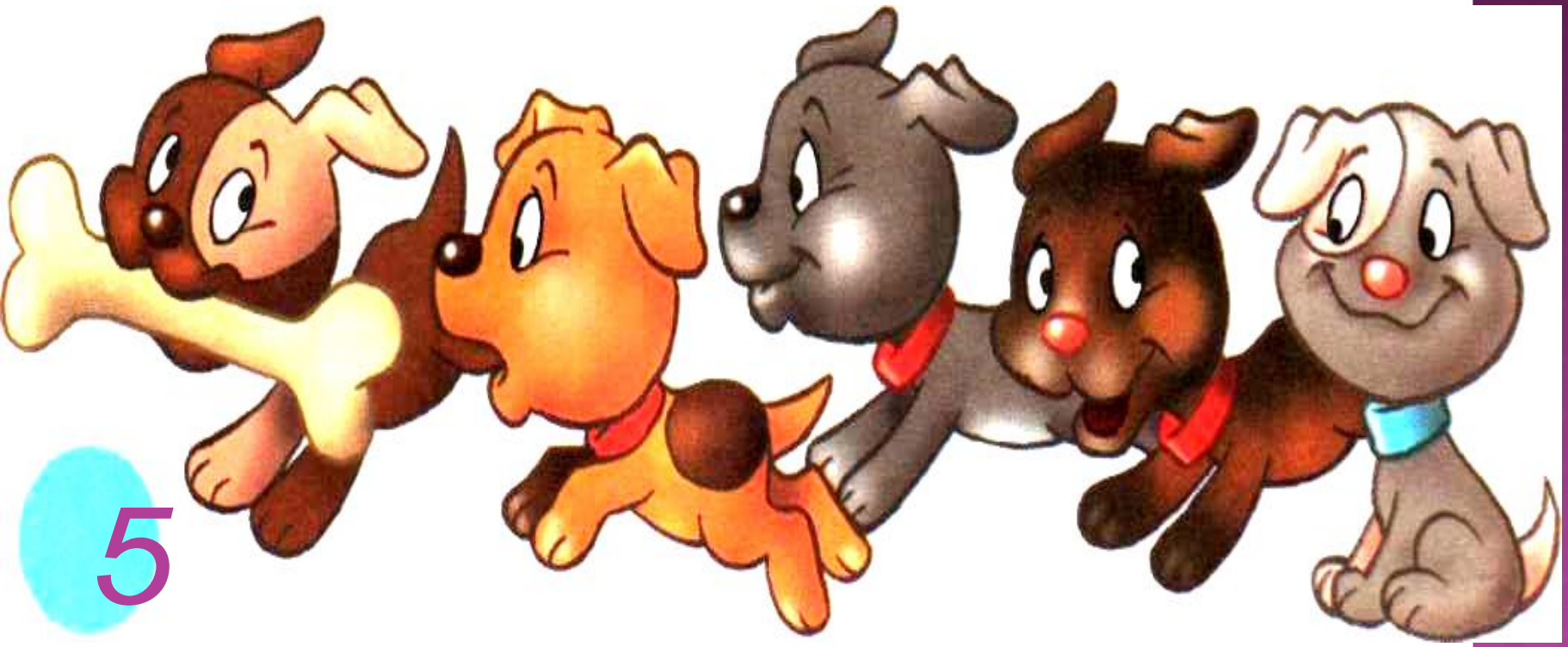
5

СРАВНИ
ПОКАЖИ ЗНАКИ: < > =

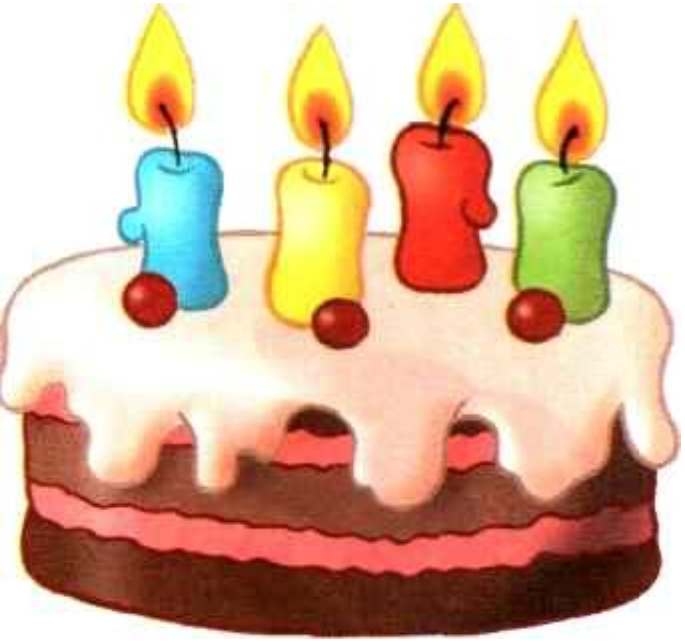

<

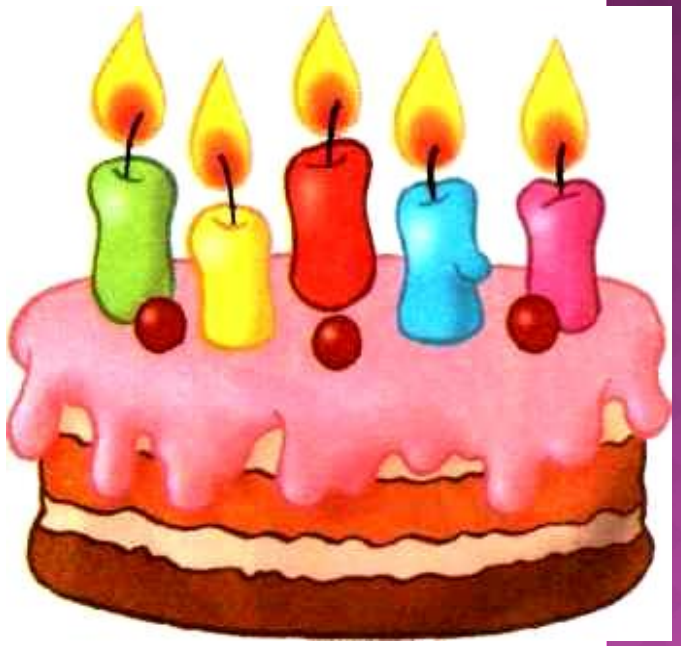

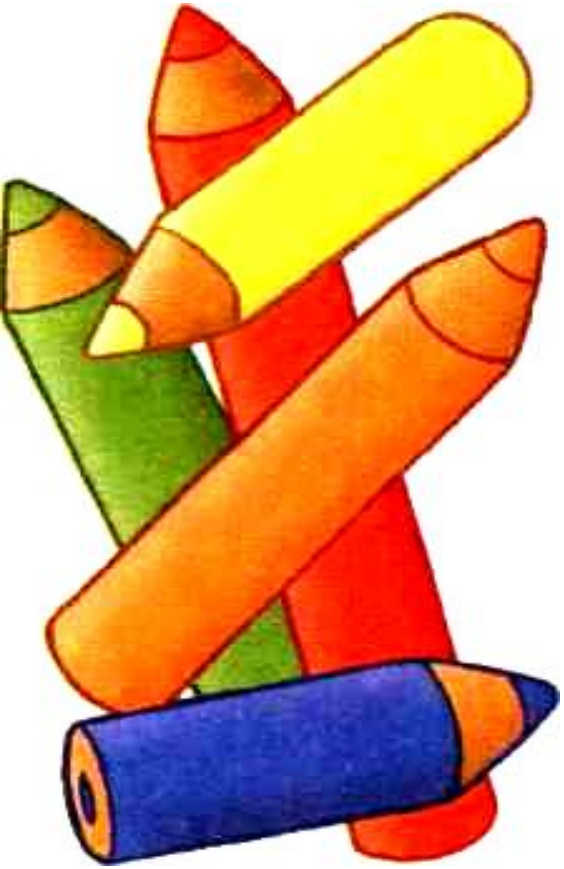

=

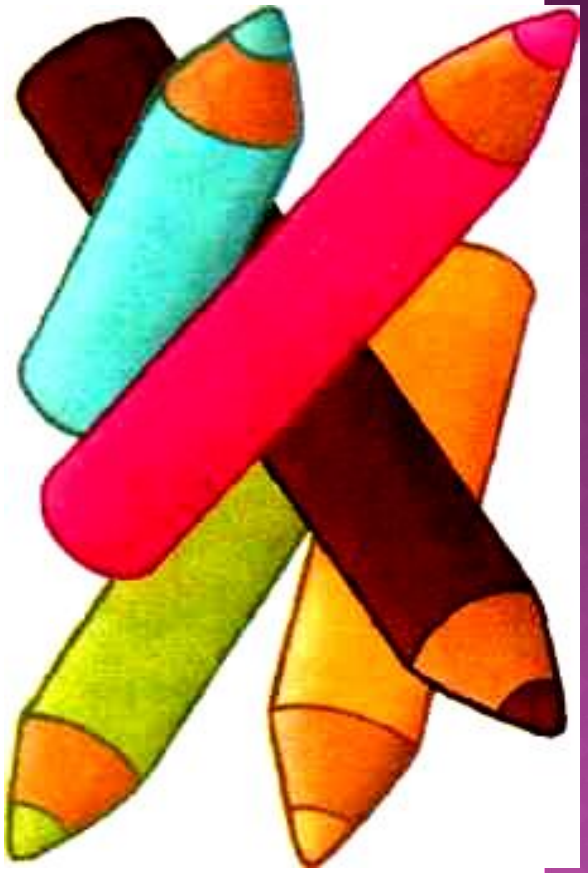

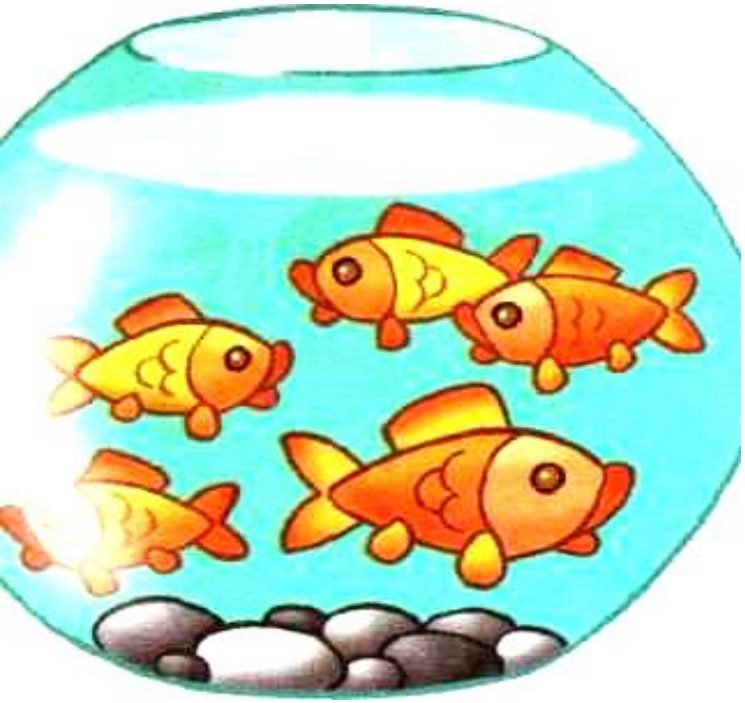

>

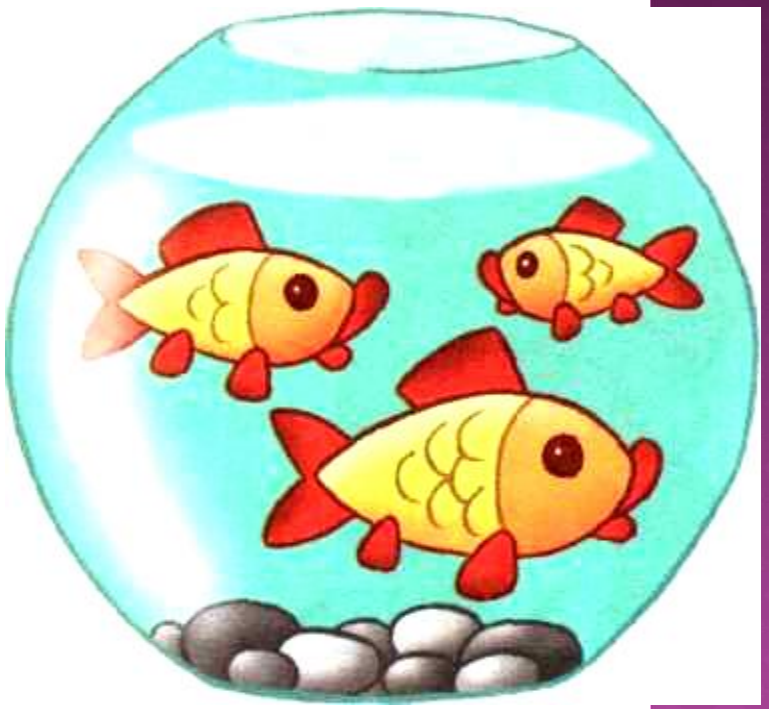

СОСТАВ ЧИСЕЛ.

СКОЛЬКО ПРЕДМЕТОВ НУЖНО ДОБАВИТЬ, ЧТОБЫ ПОЛУЧИЛОСЬ ДАННОЕ ЧИСЛО?

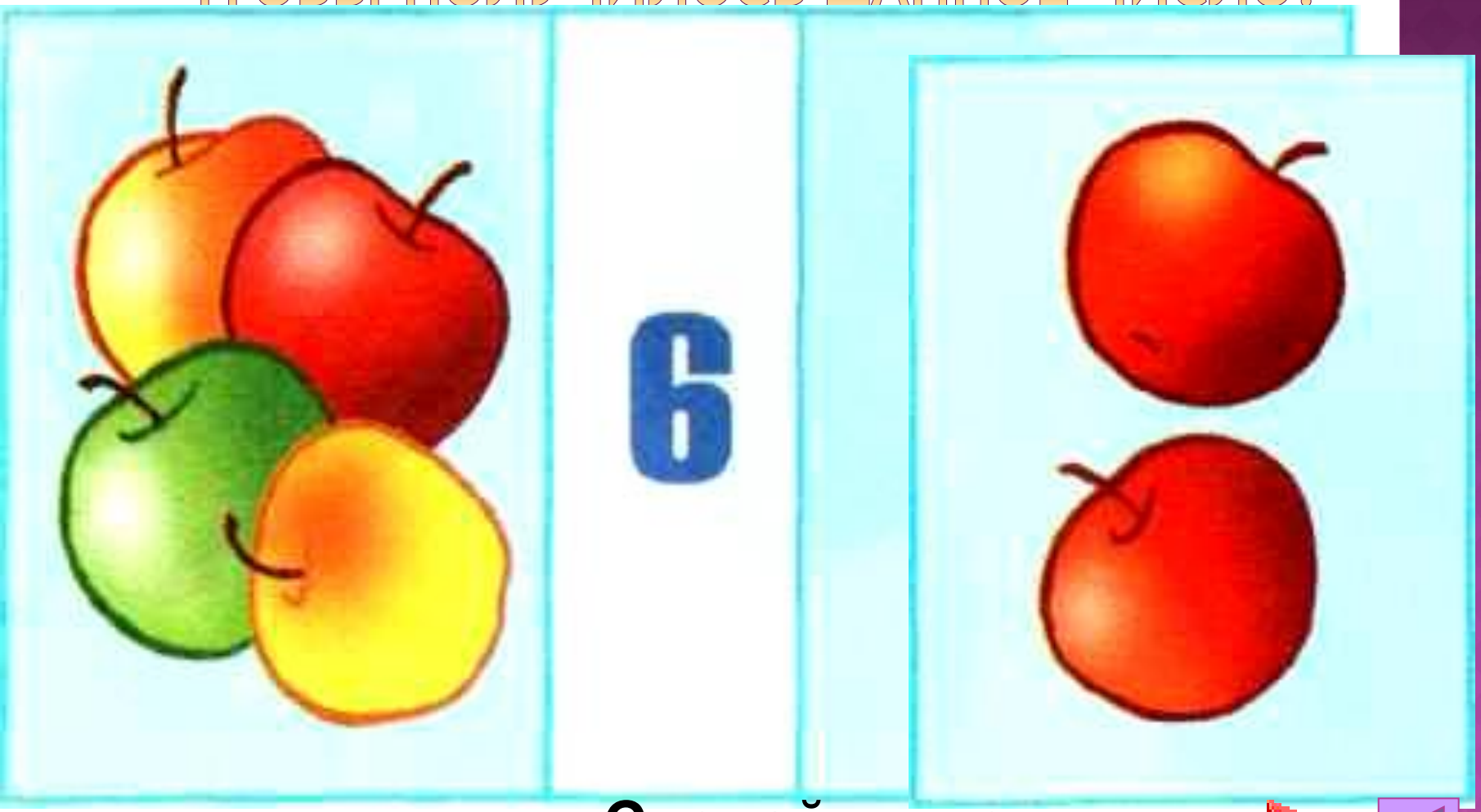

Сделай вывод

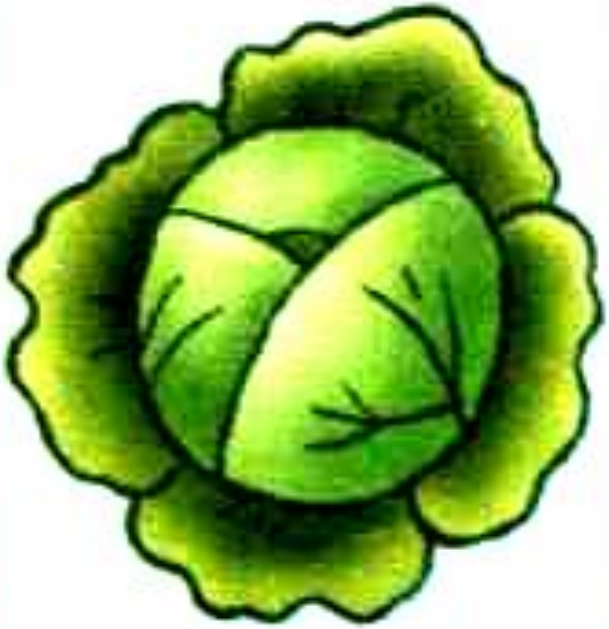

2

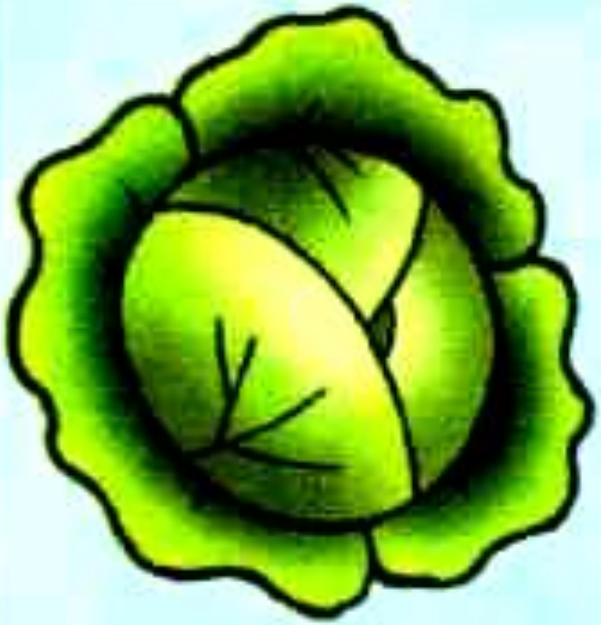

2

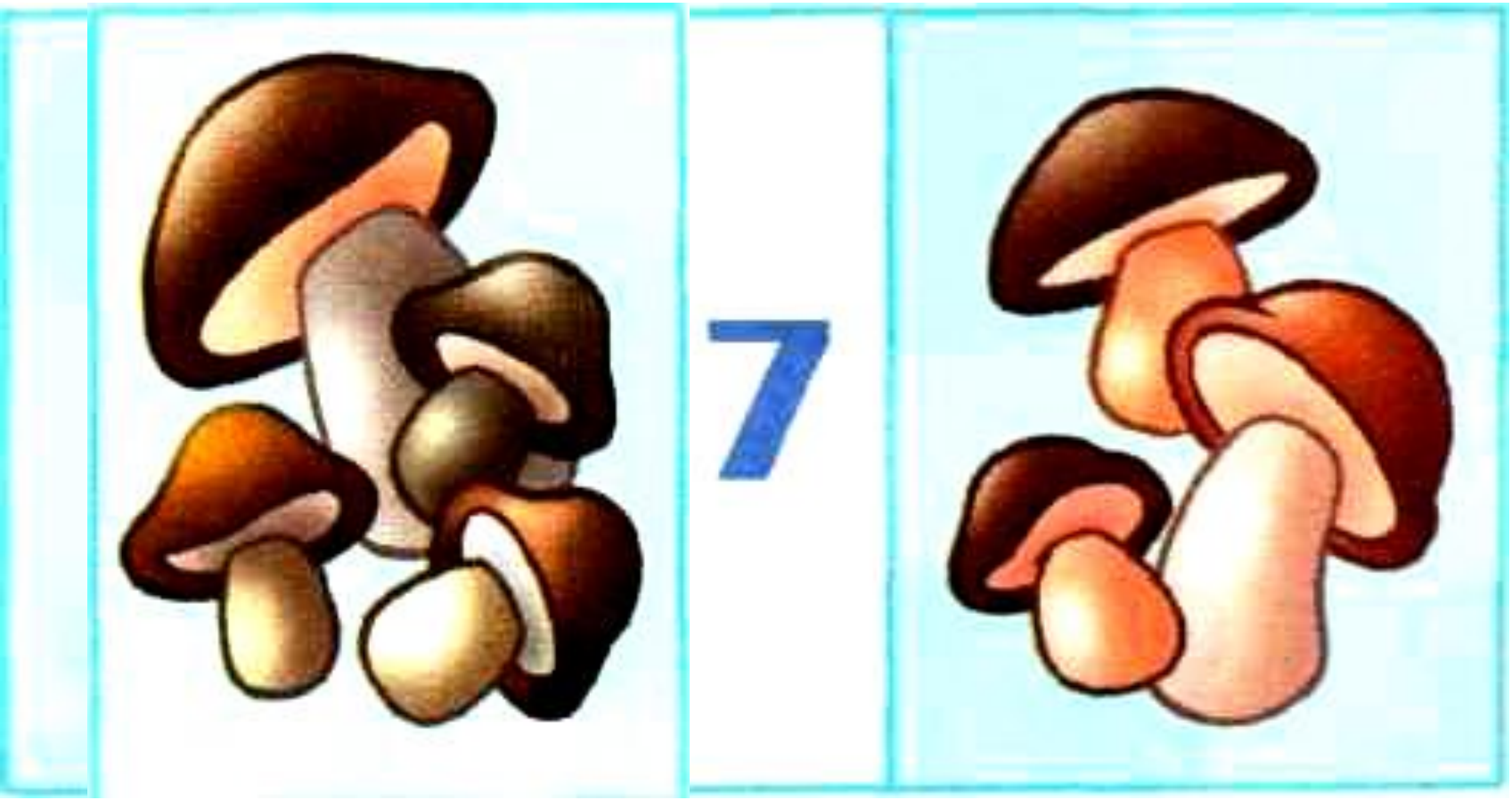
7

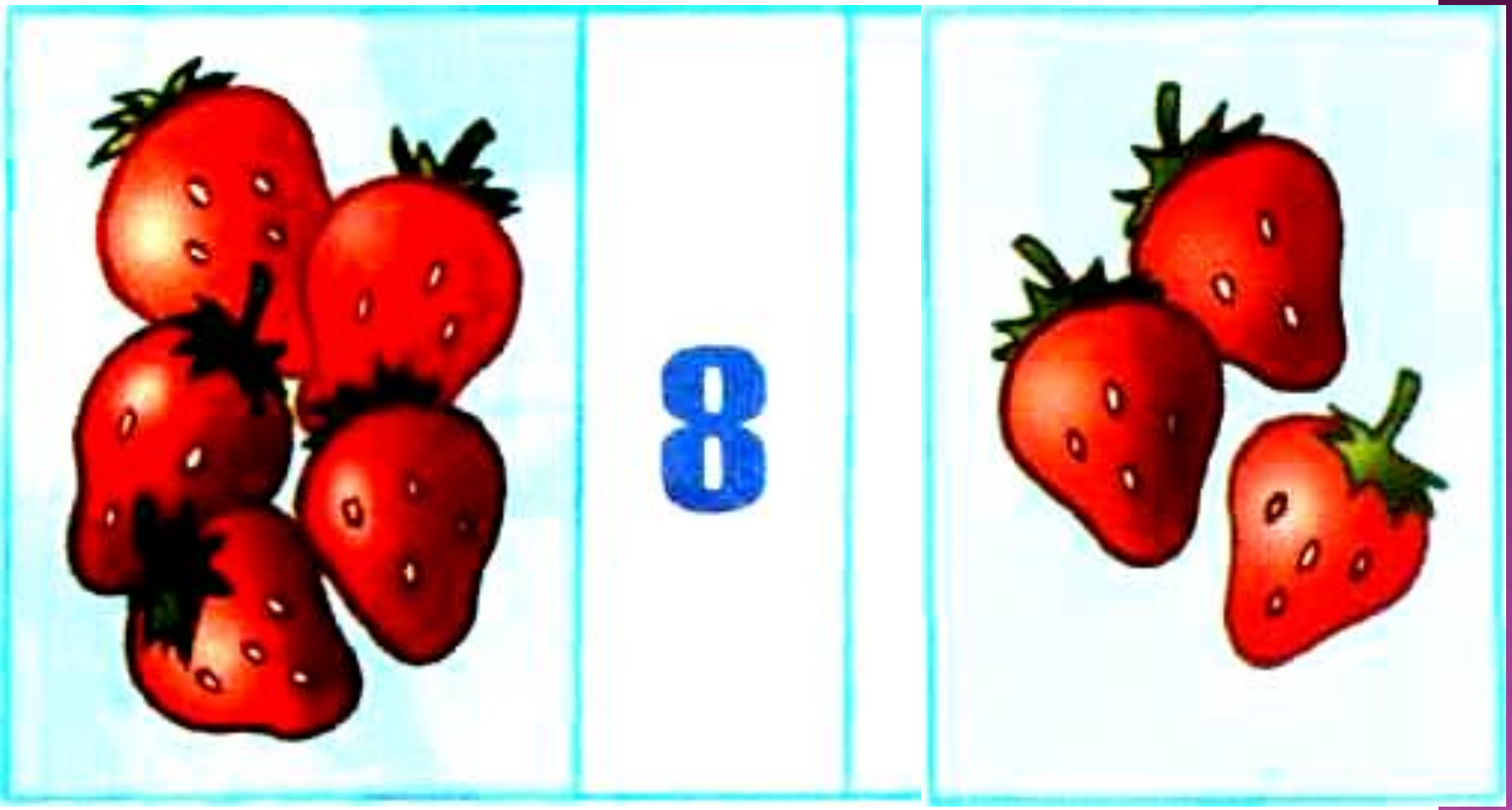
8

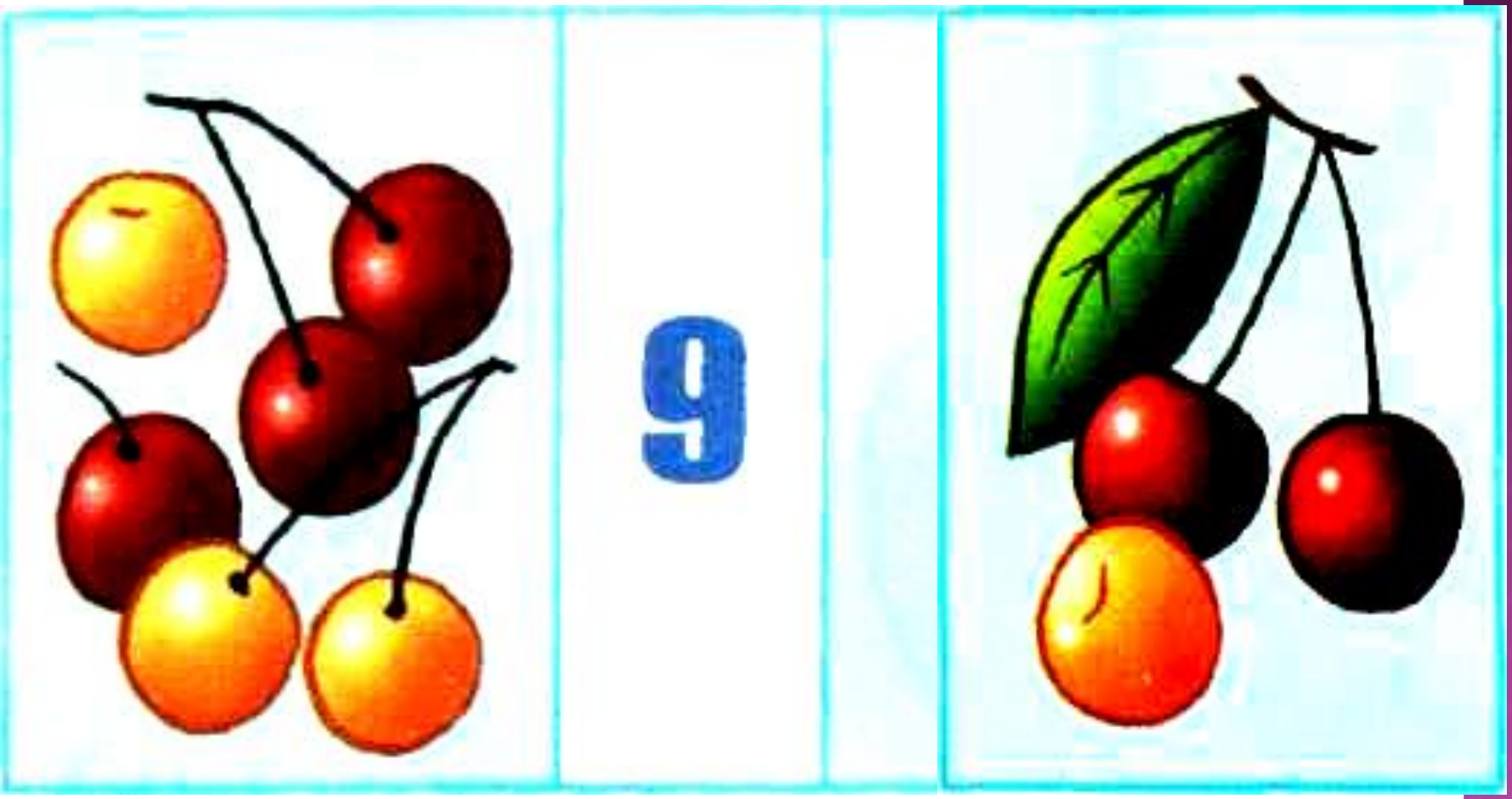
9

СОСТАВЬ ПРИМЕР ПО РИСУНКУ

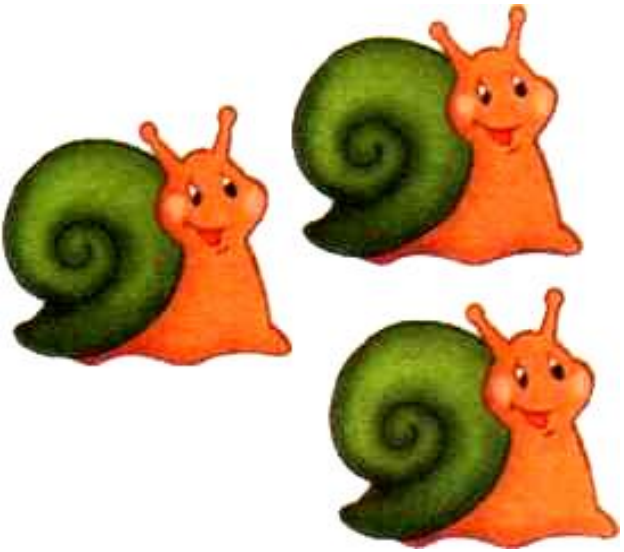

+

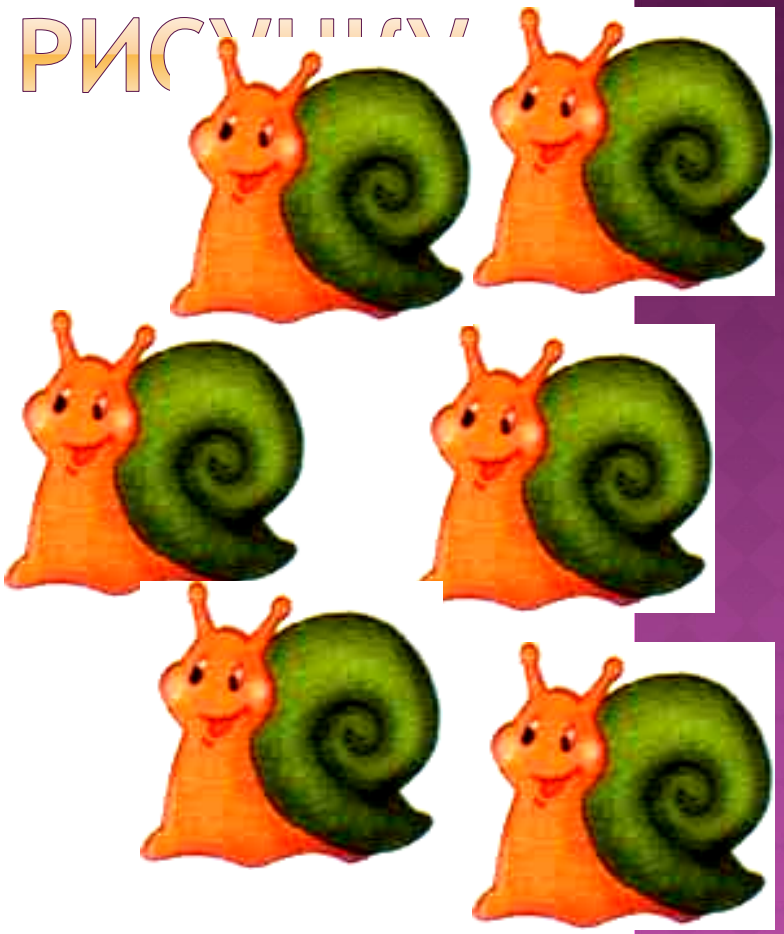

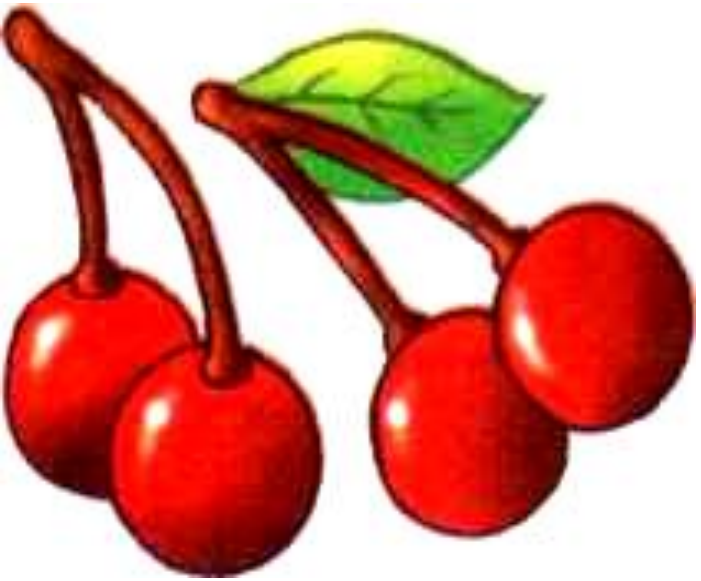

+

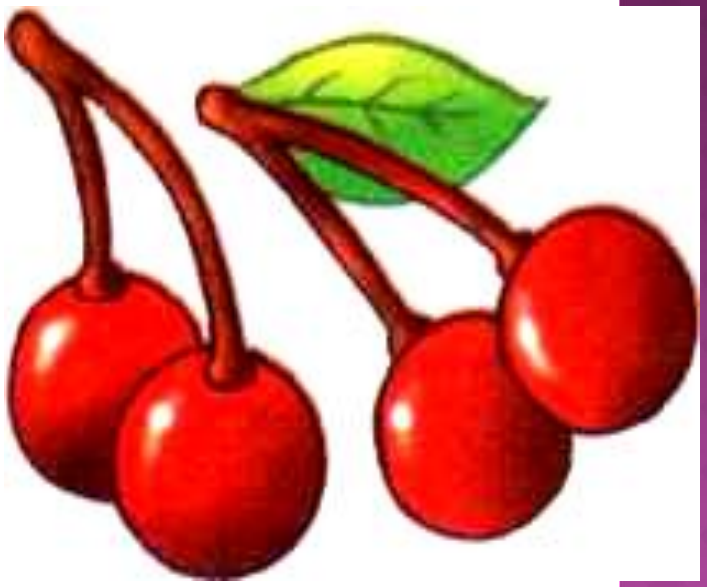

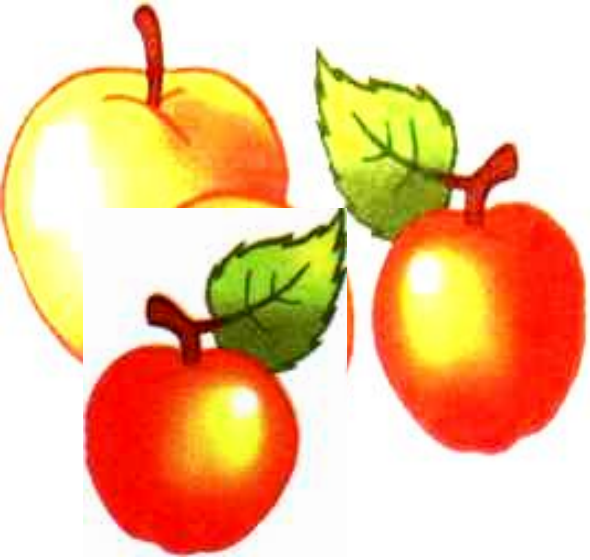

+

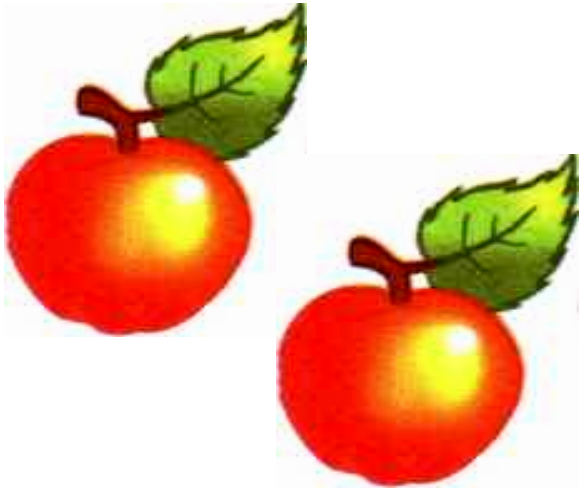

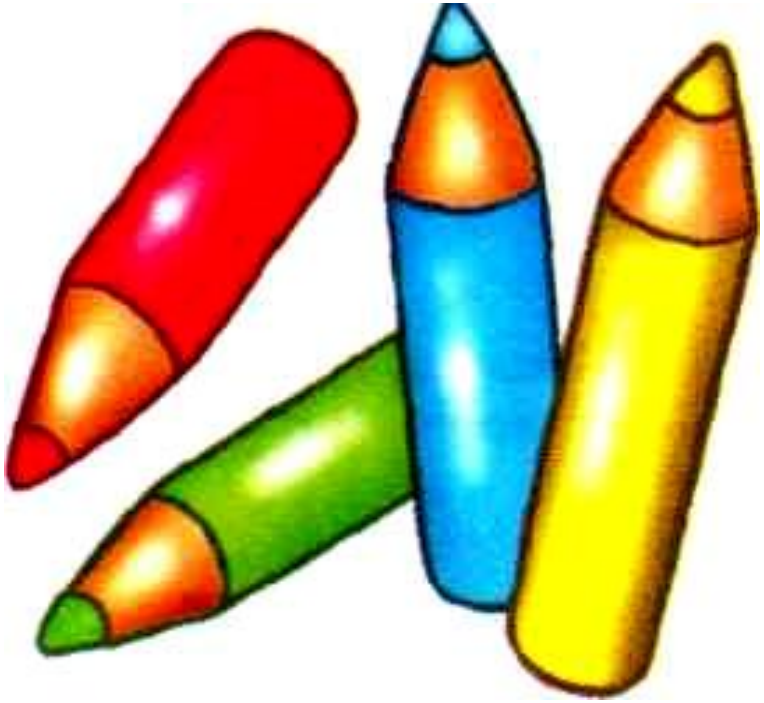

-

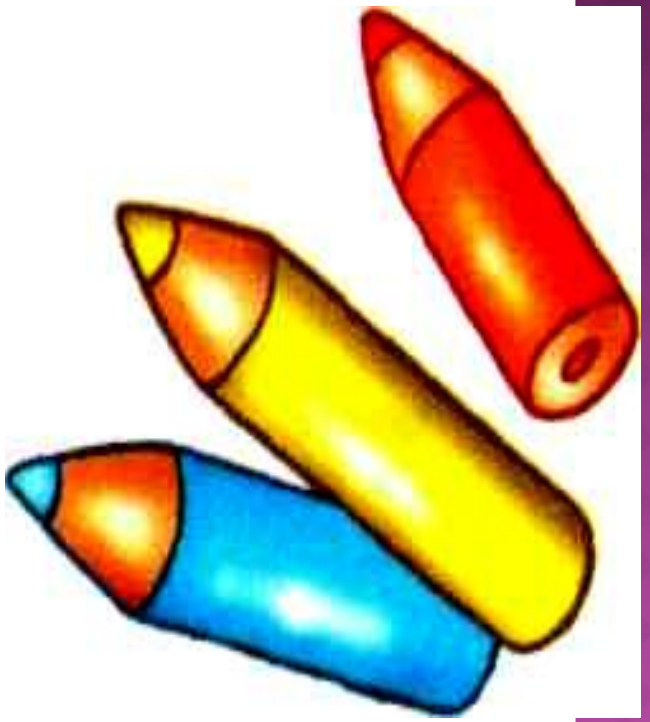

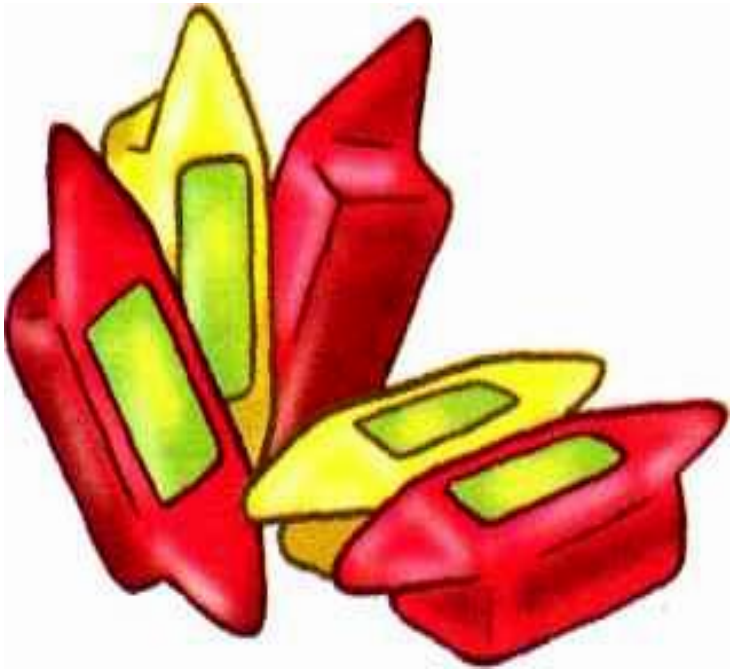

+

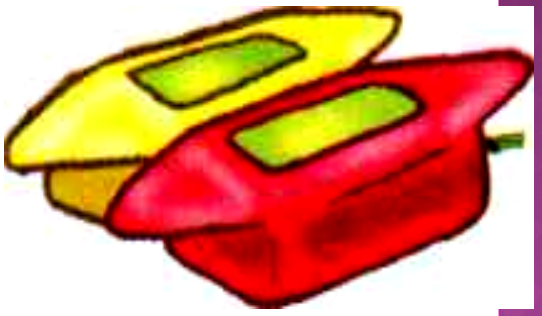

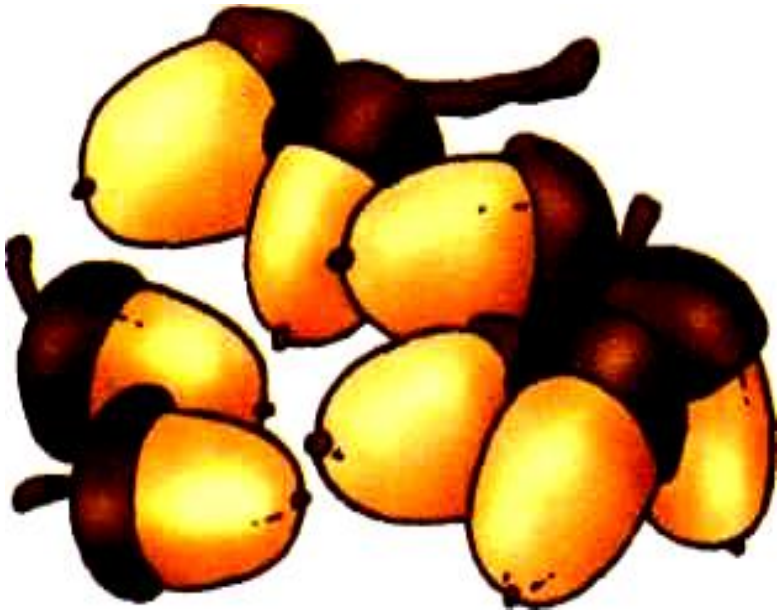

–

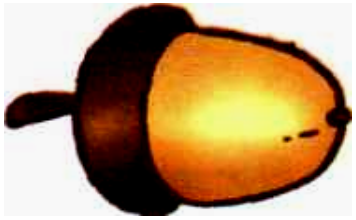

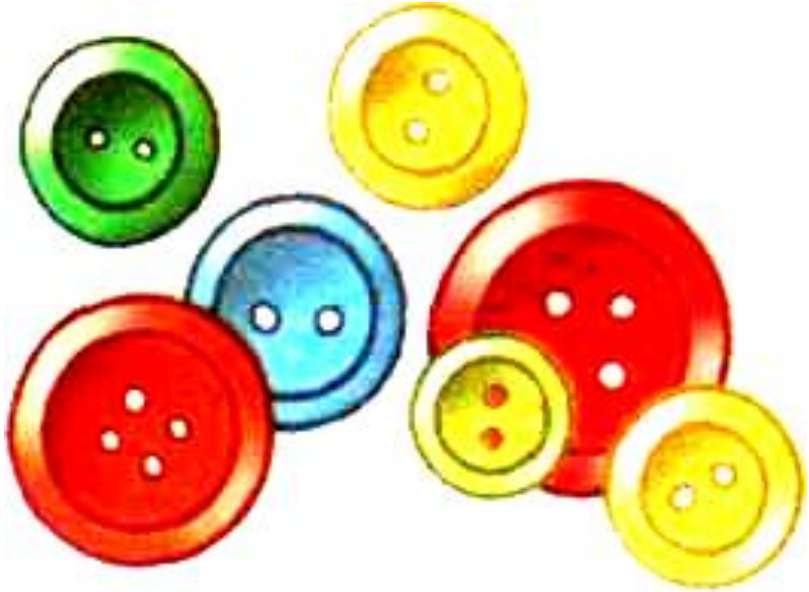

–

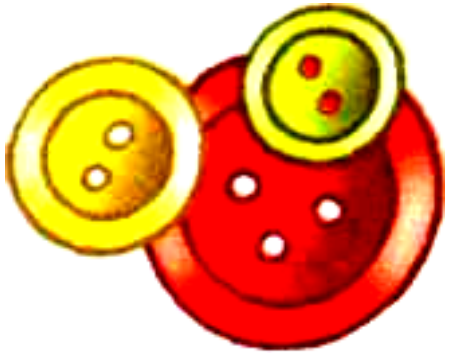

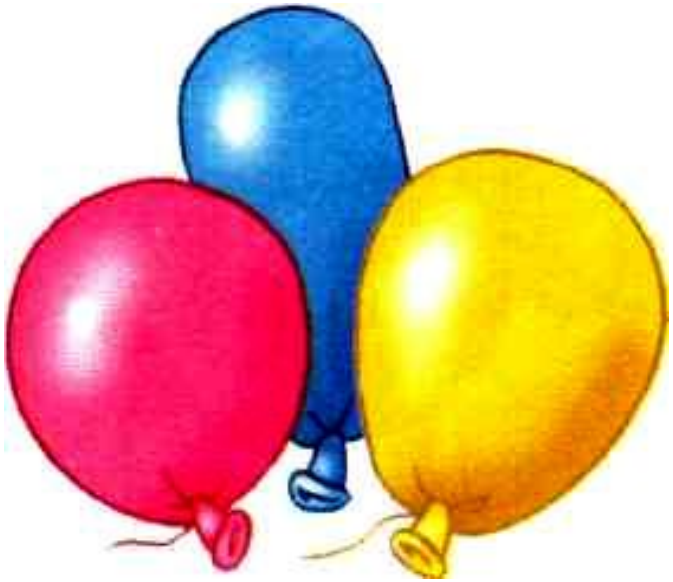

–

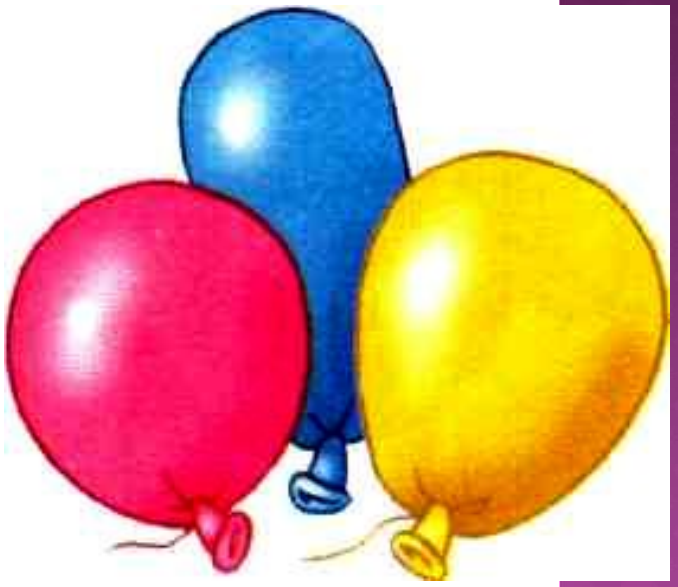

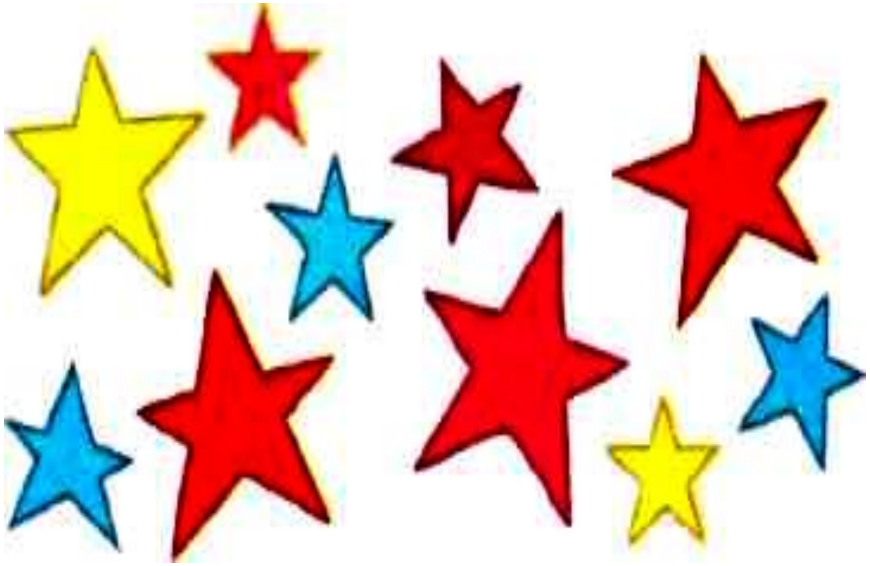

+

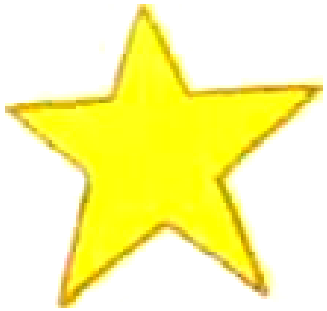

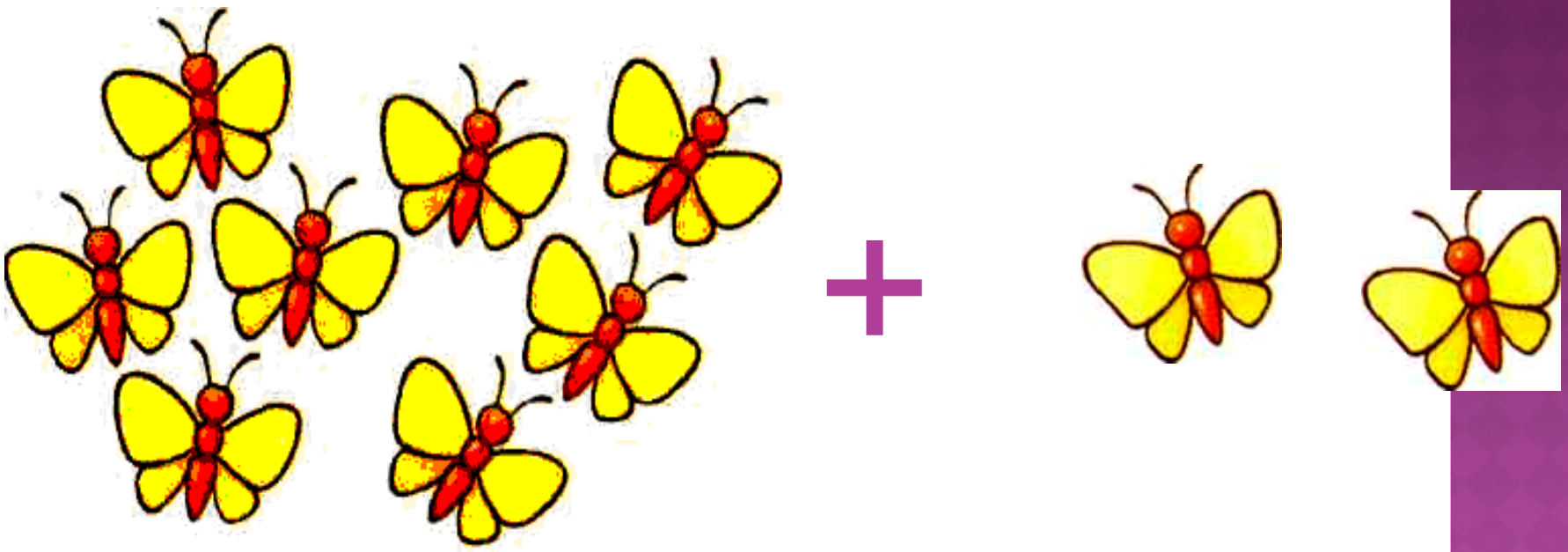

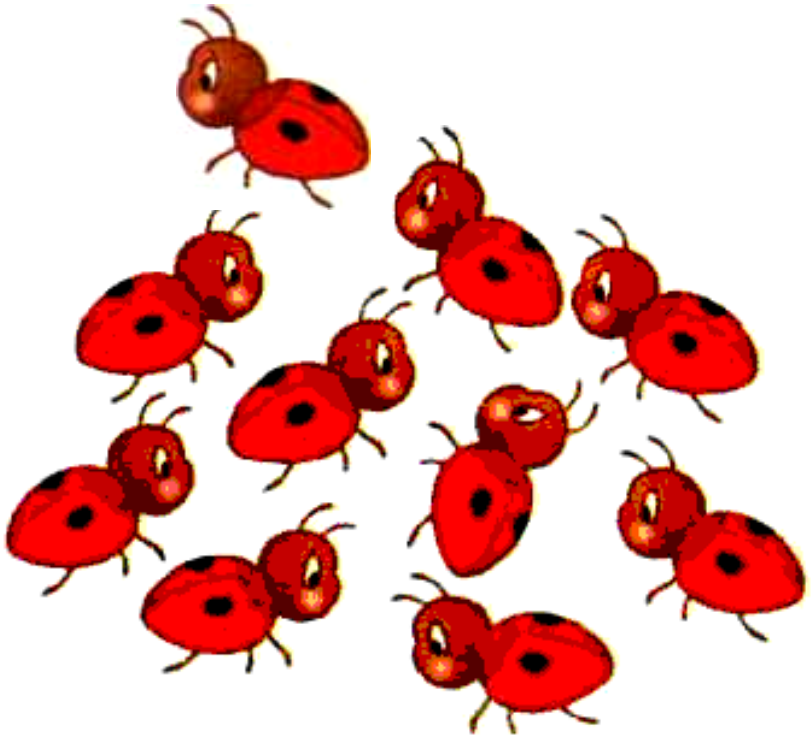

–

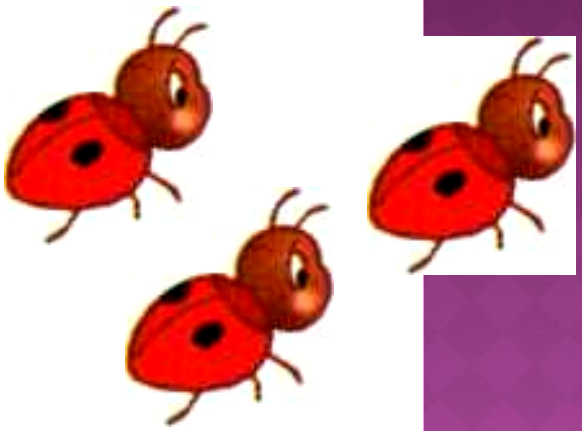

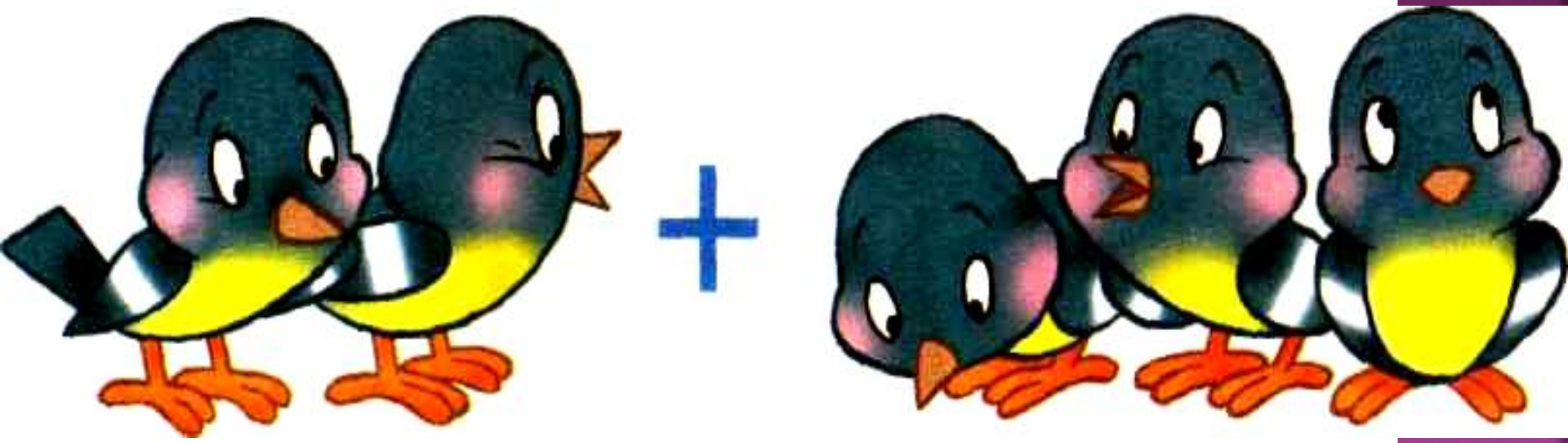

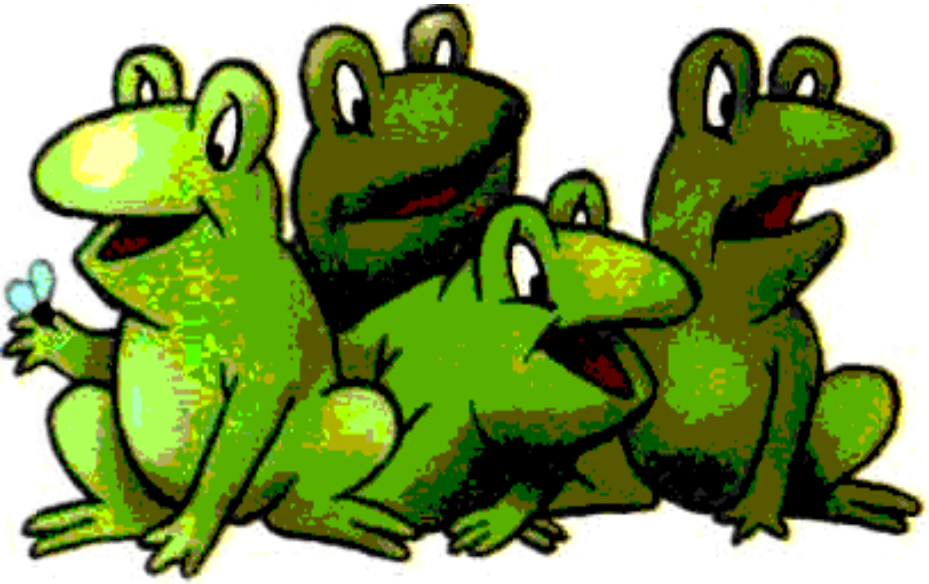

+

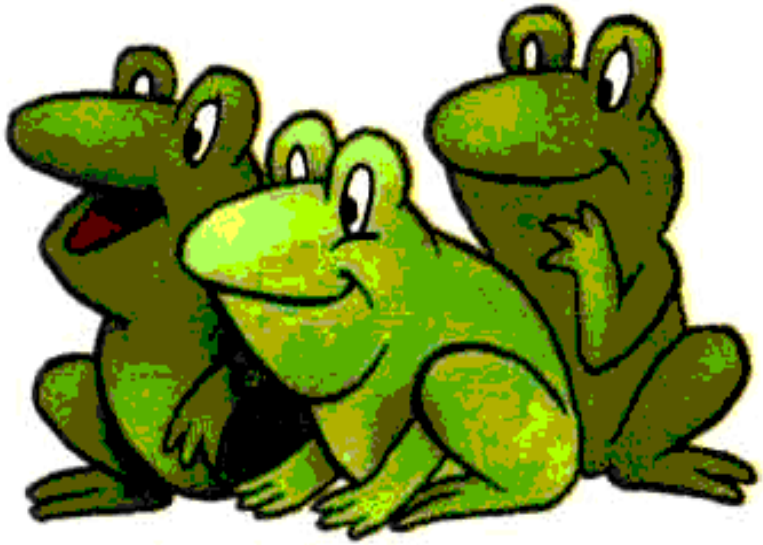

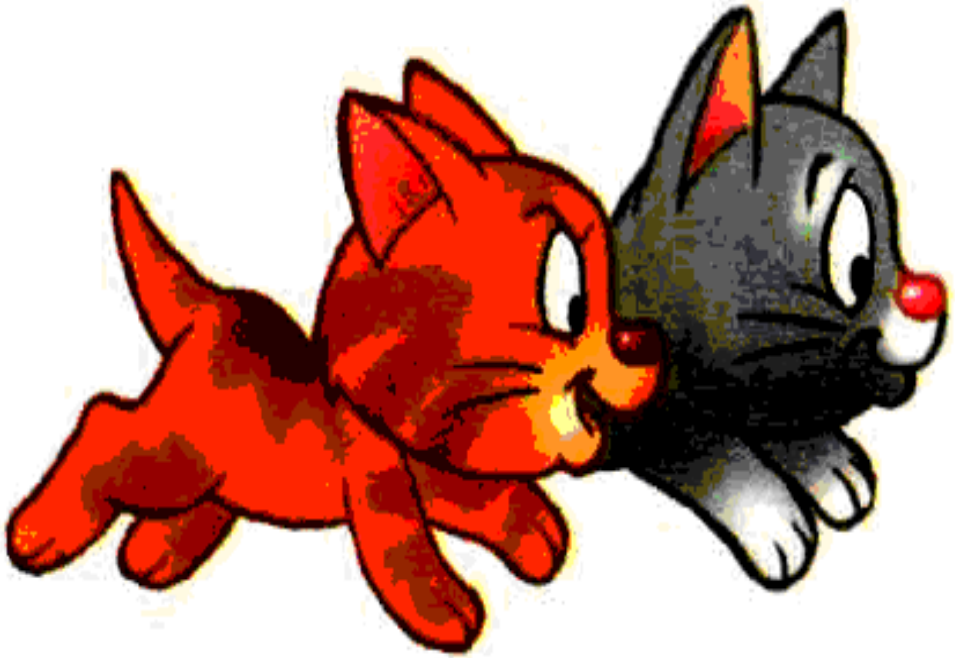

+

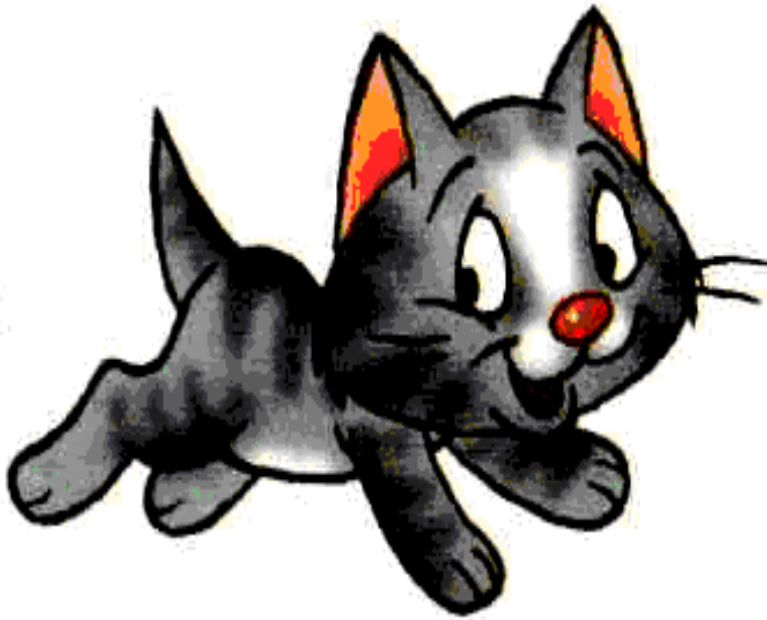

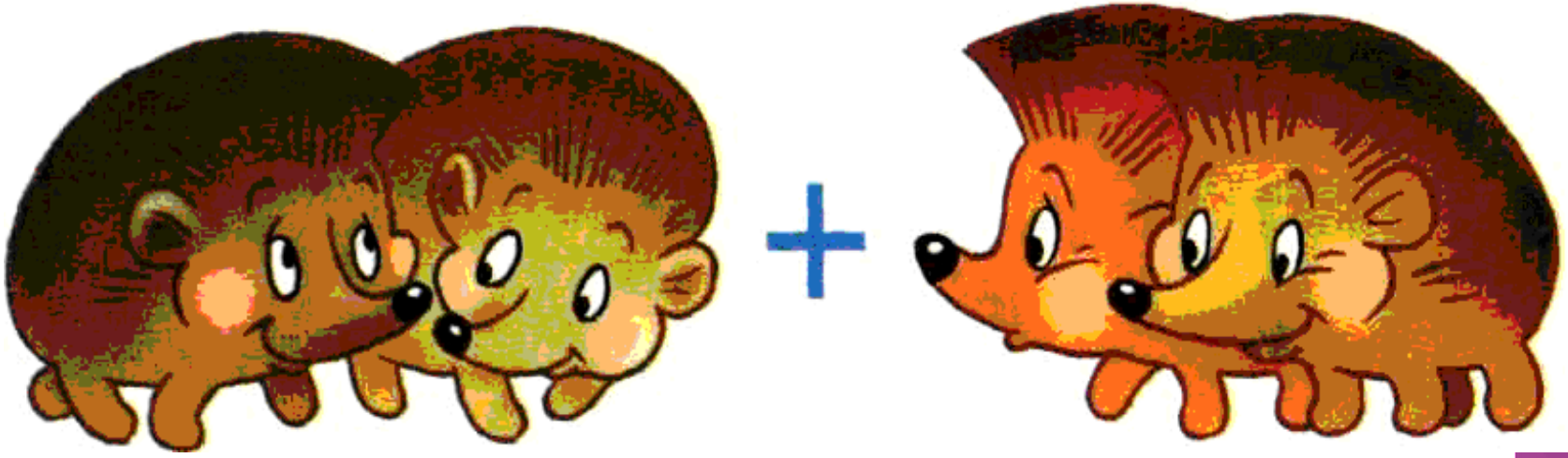

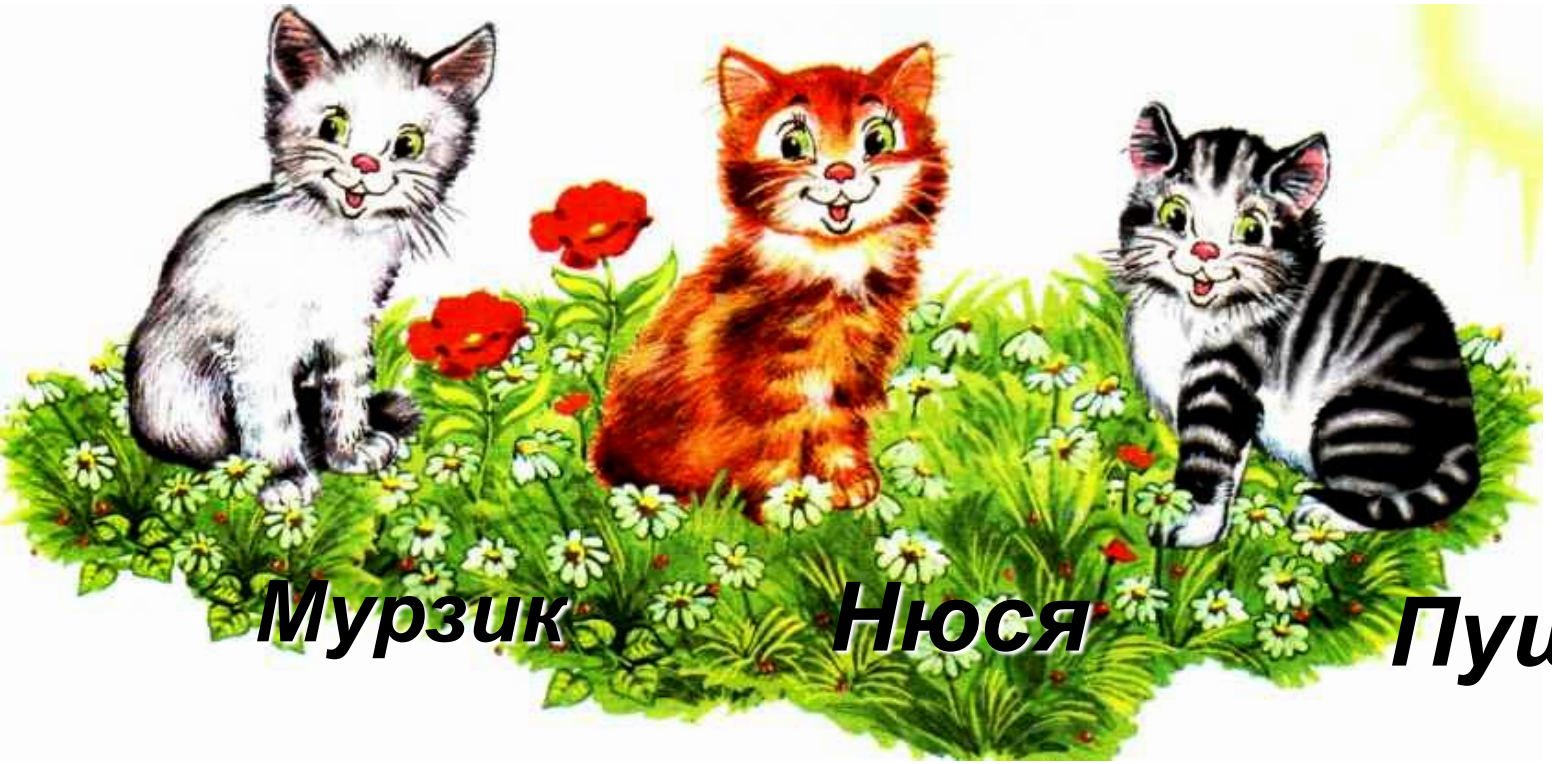

Это Нюся, Пушок и Мурзик.
Нюся и Мурзик не полосатые.
Справа от Нюси сидит Пушок.

КТО ЕСТЬ КТО?

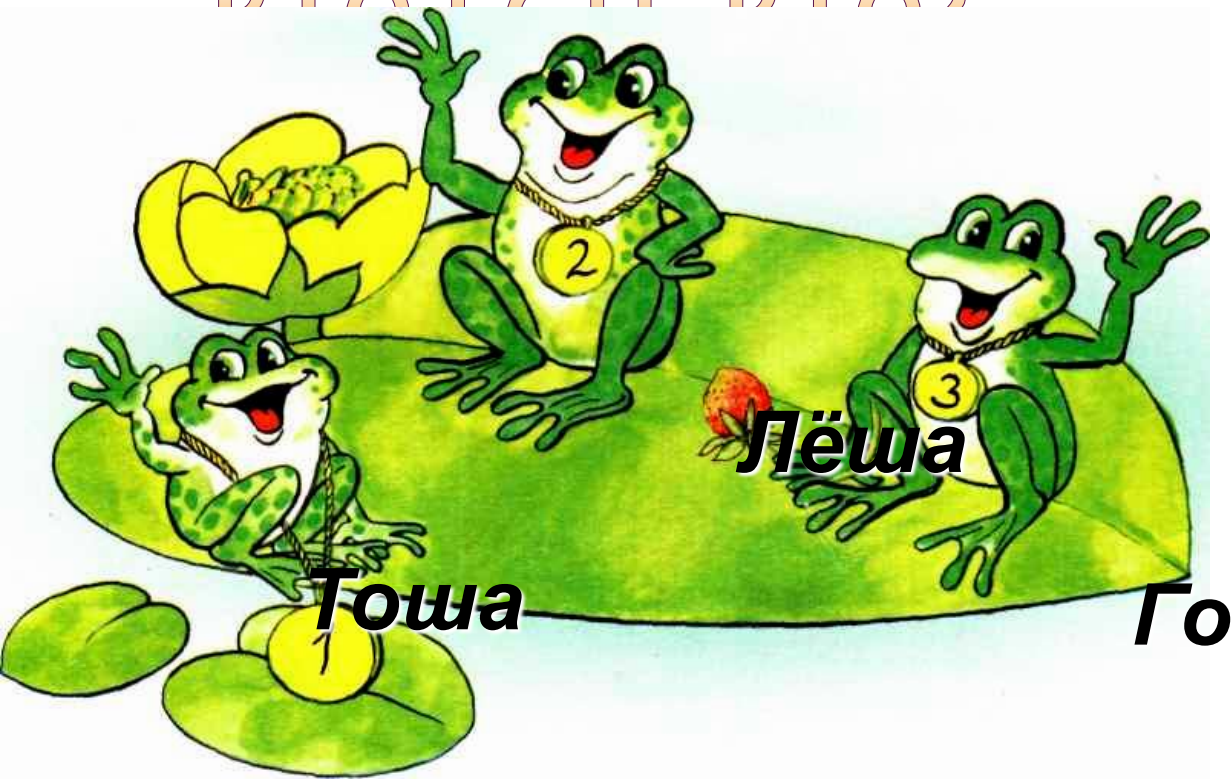

Лягушата Гоша, Тоша и Лёша – победители соревнований.
Гоша очень любит землянику.
Любитель земляники проиграл Лёше.
А Тоша прыгнул лучше, чем Лёша.

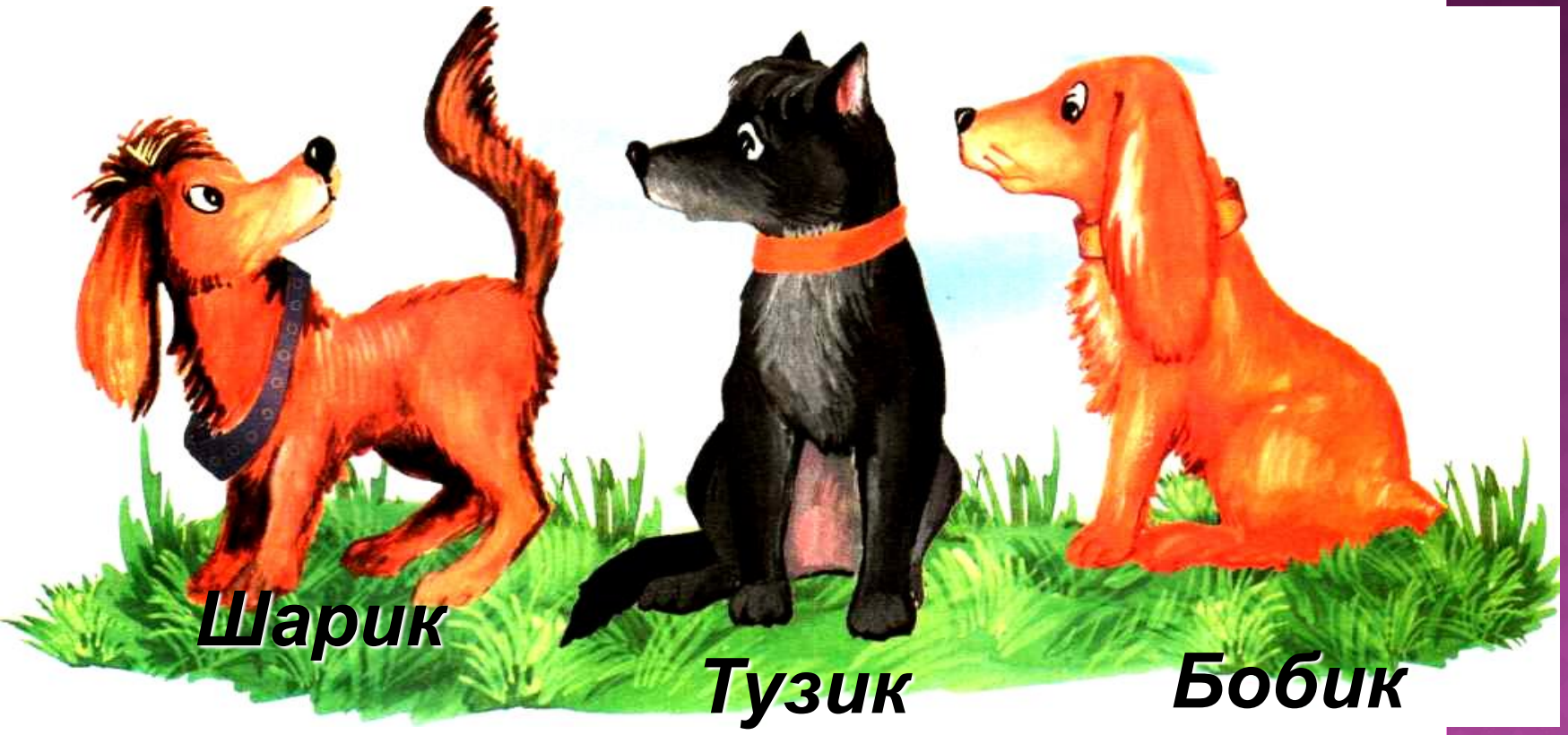

К

Трёх щенков назвали Бобик, Шарик и Тузик.
У Бобика длинные уши. У Шарика длинный хвост.
А Тузик сидит в середине.

КТ

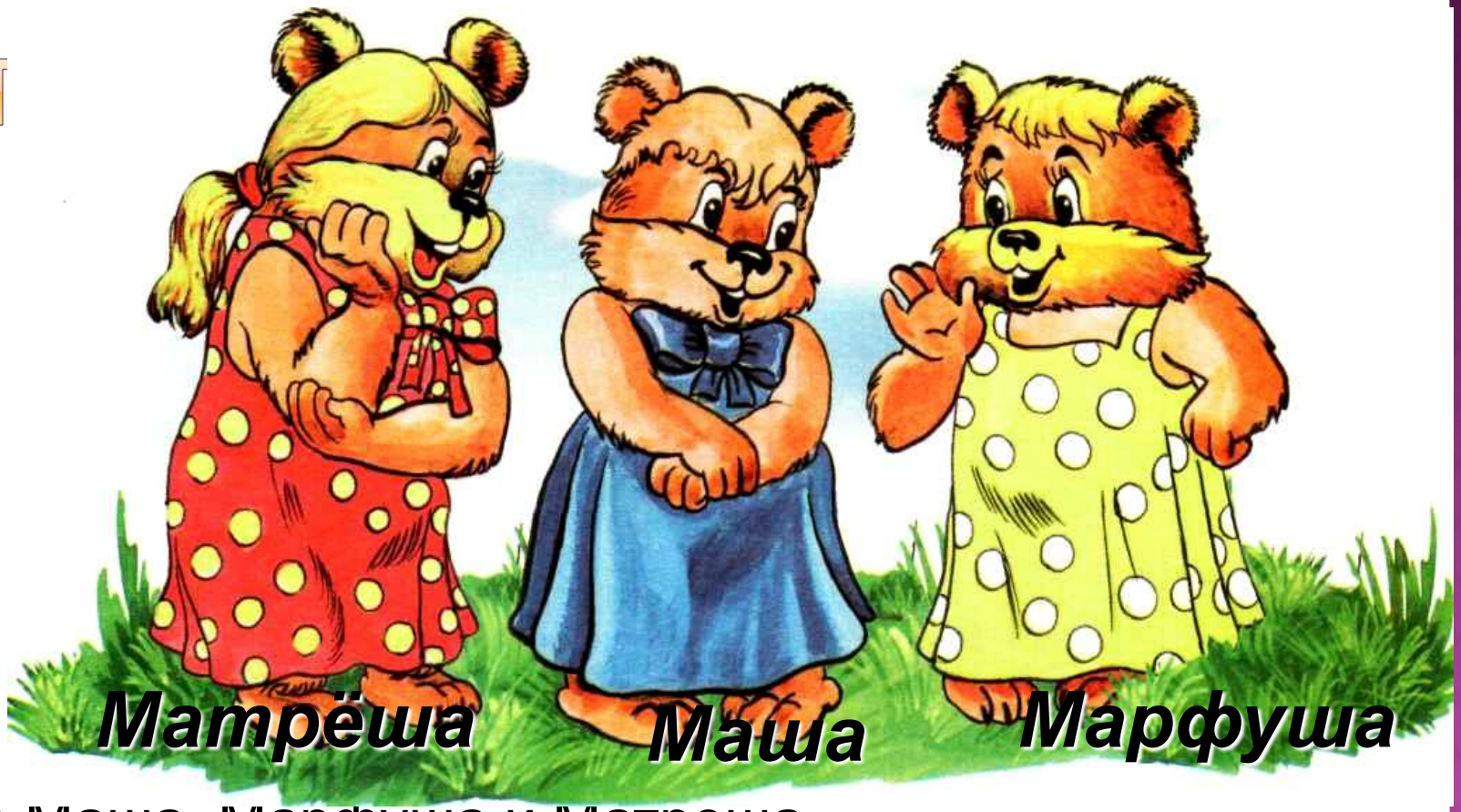

Это Маша, Марфуша и Матреша.
Маша с бантиком.
У Матрёши платье в горошек.
А слева от Марфуши стоит Маша.

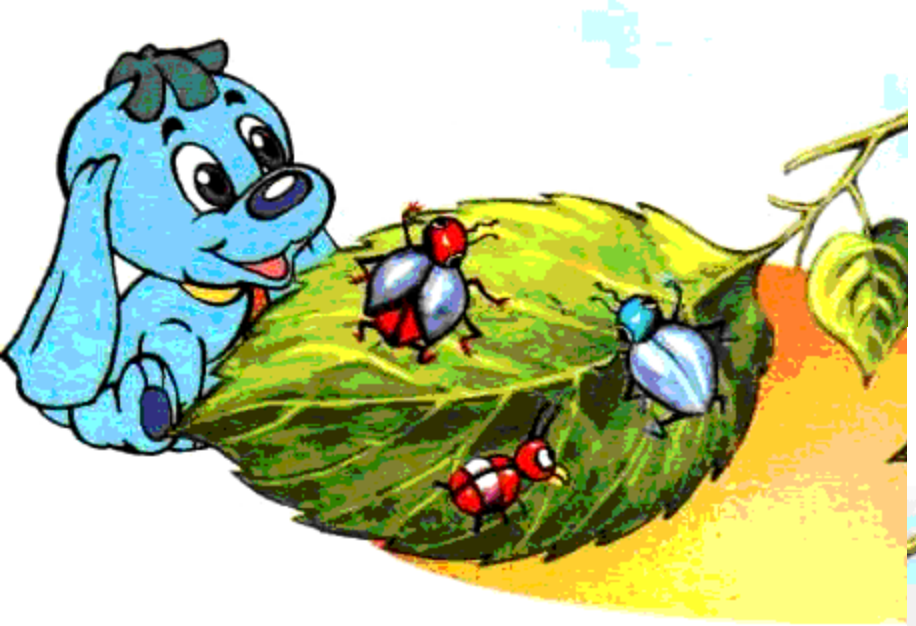

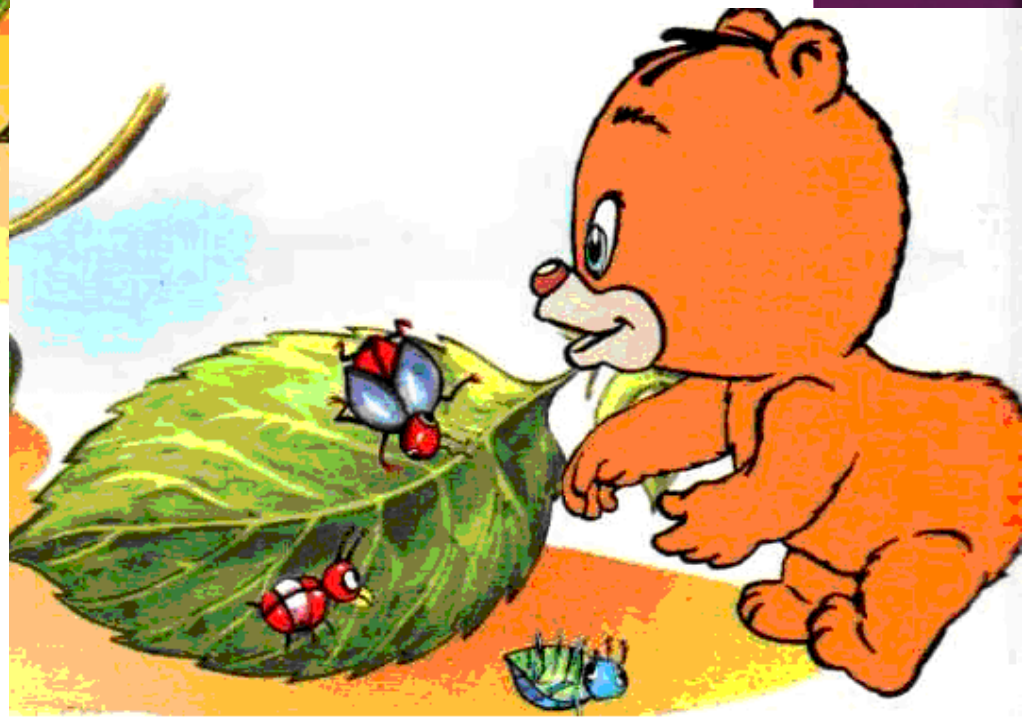

Сколько букашек на листе?

Что произошло?

СКОЛЬКО ОСТАЛОСЬ?

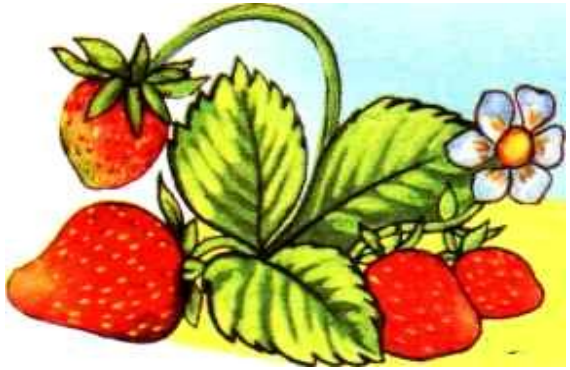

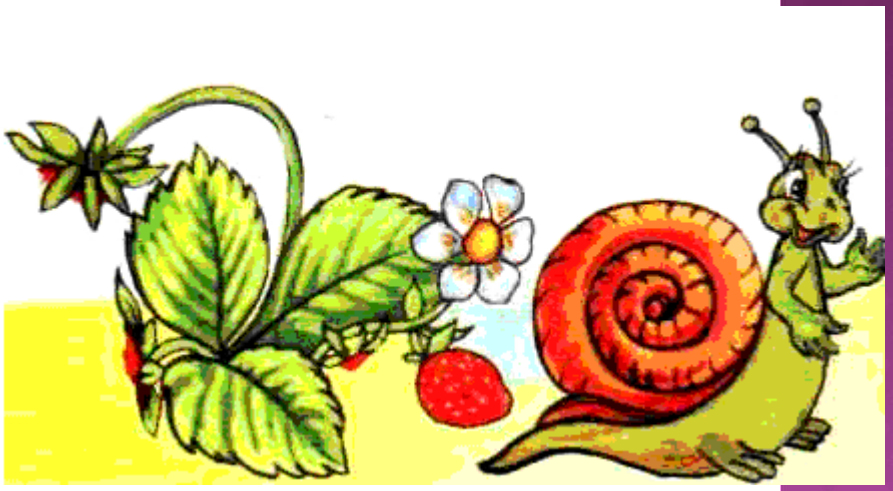

Сколько земляничек?

Сколько ягод съела улитка?

СКОЛЬКО ОСТАЛОСЬ?

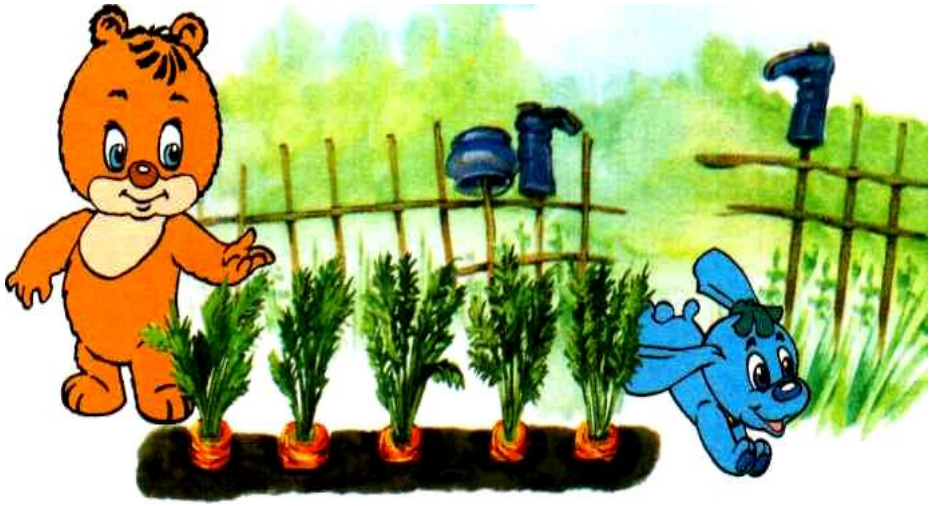

Сколько морковок?

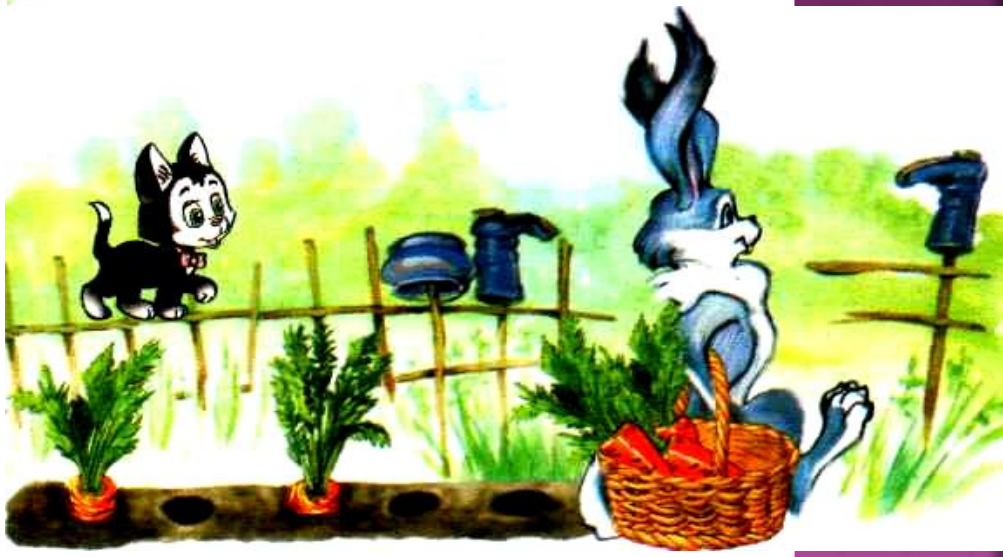

Что произошло ?

СКОЛЬКО ОСТАЛОСЬ?

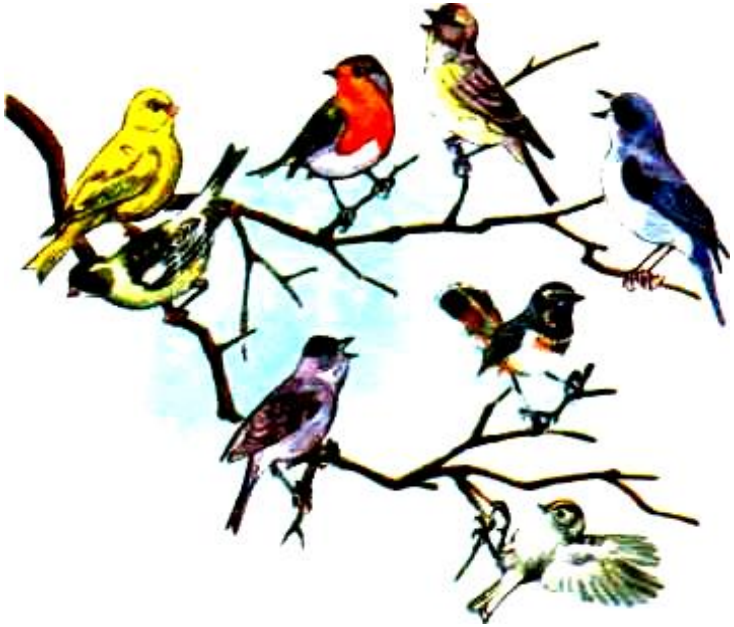

Сколько птичек ?

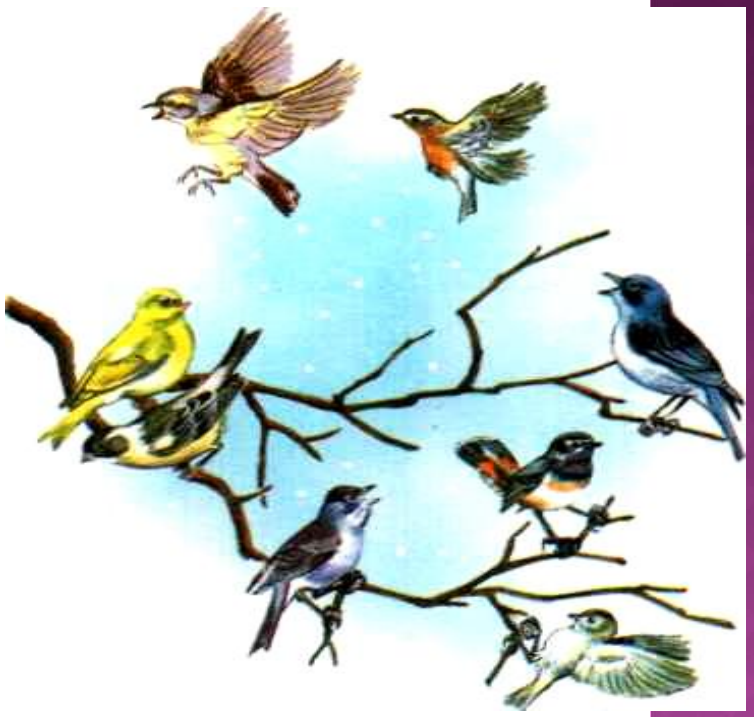

Что произошло?

СКОЛЬКО ОСТАЛОСЬ?

НА СКОЛЬКО?

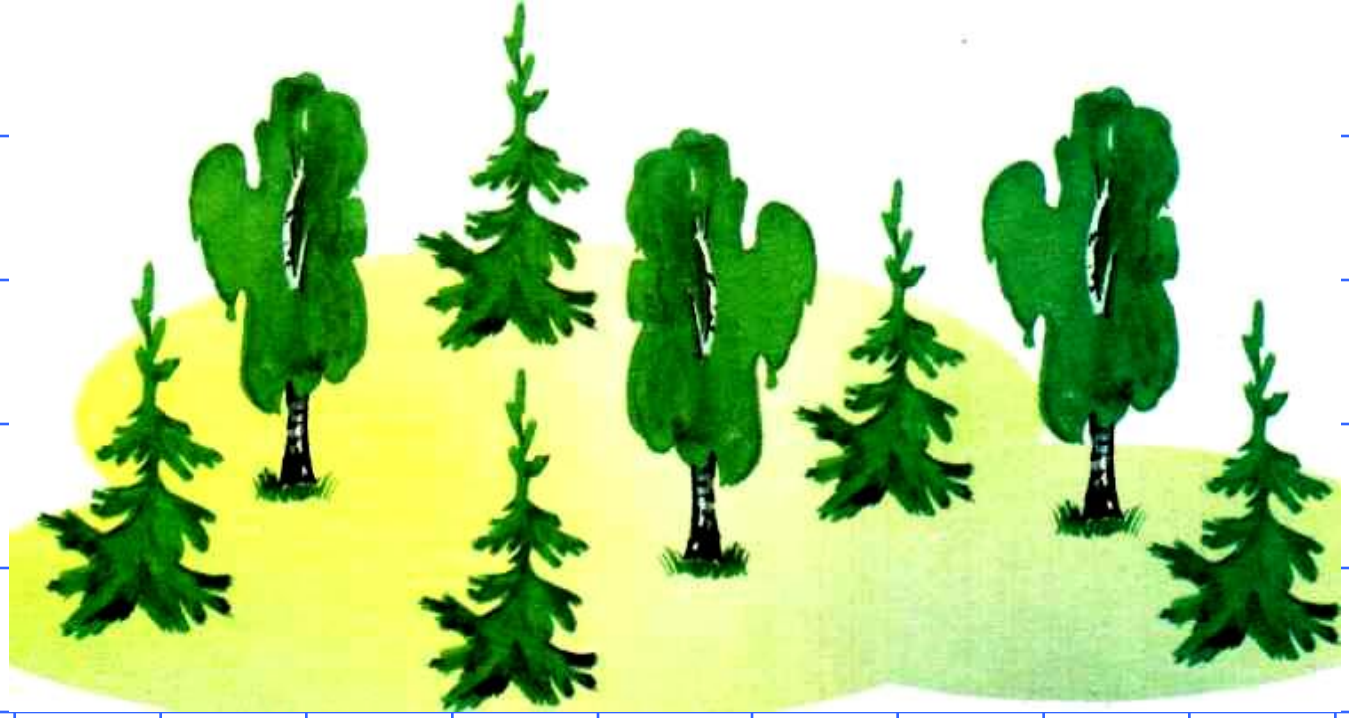

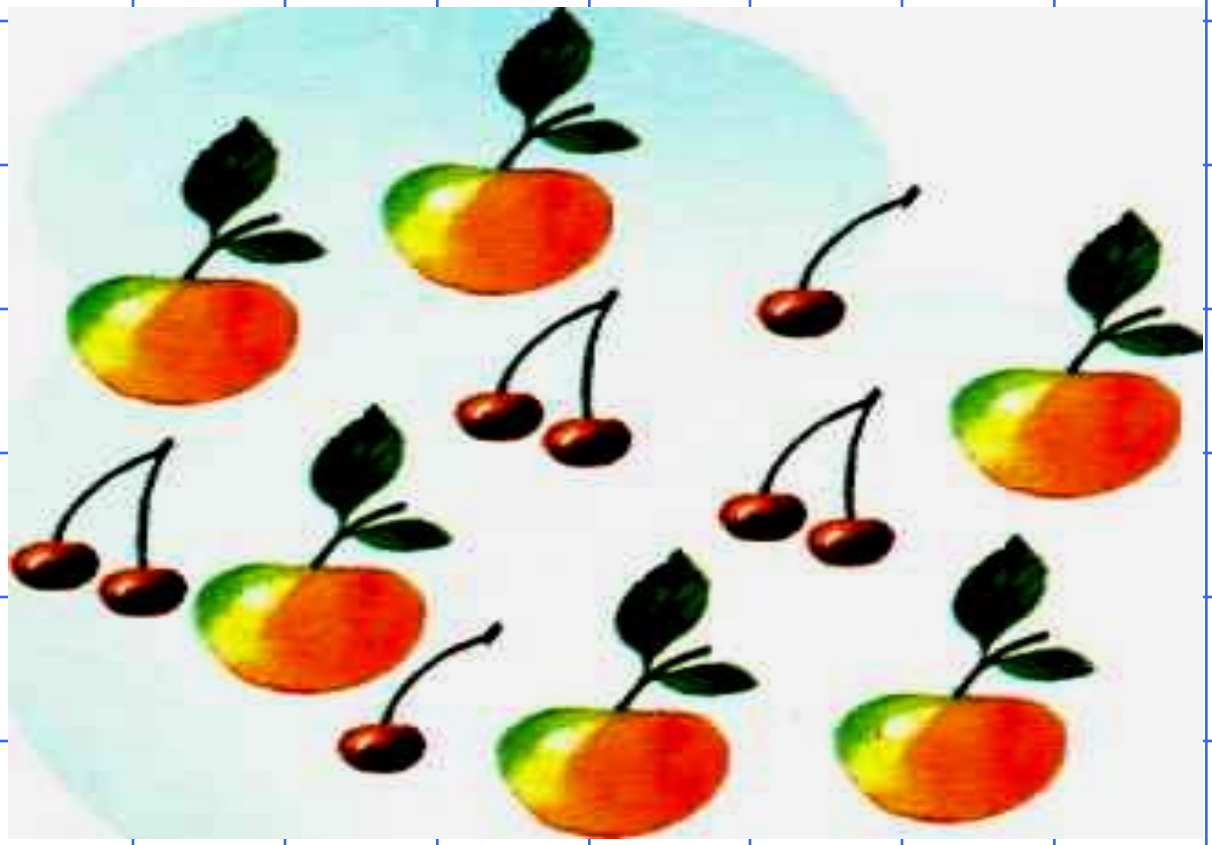

- Чего больше - ёлок или берёз?
- На сколько ёлок больше, чем берез?

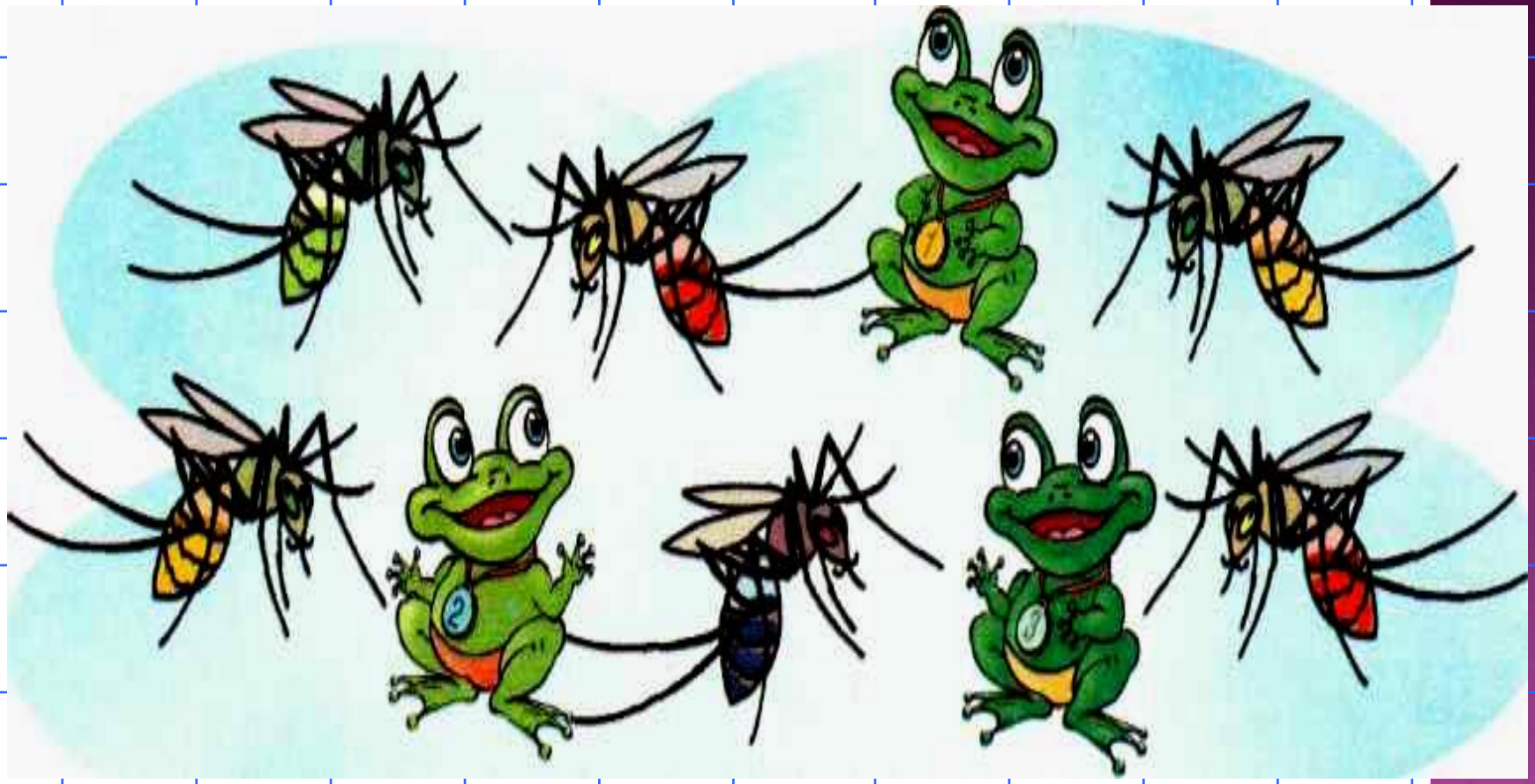

- Чего больше - яблок или вишенок?
- На сколько вишенок больше, чем яблок?

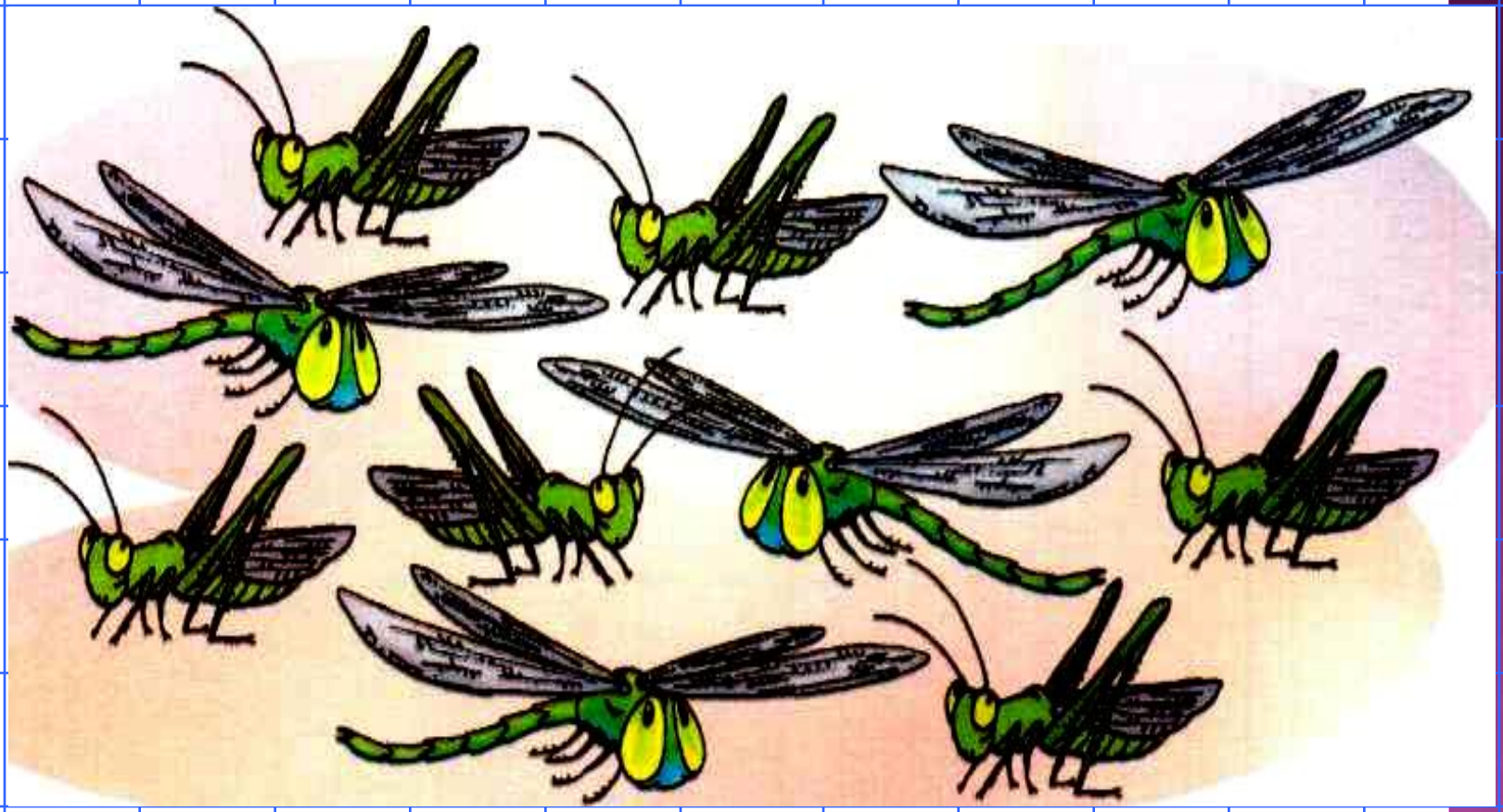

- Кого больше - лягушек или комаров?
- На сколько лягушек больше, чем комаров?

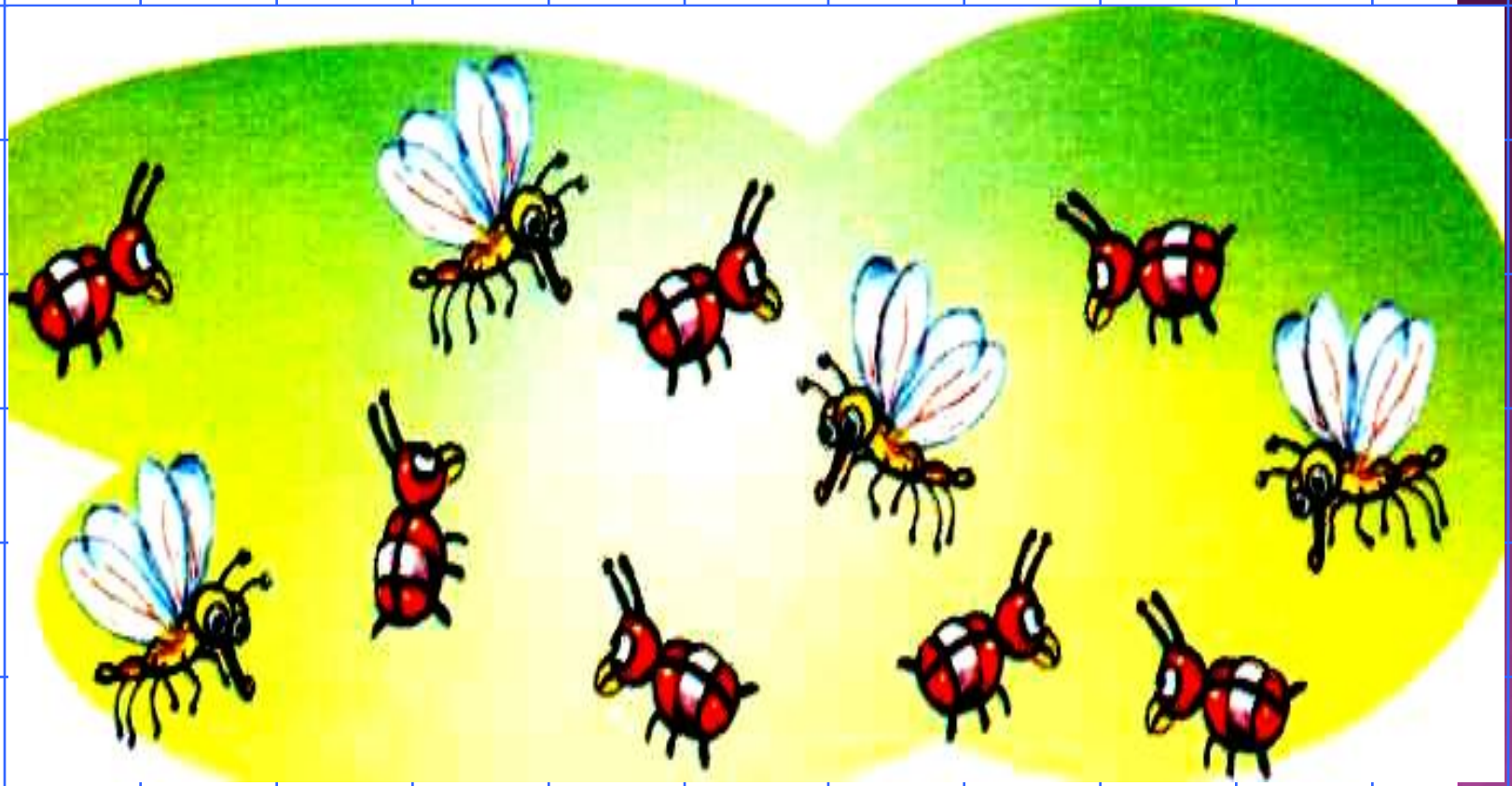

- Кого больше - кузнечиков или стрекоз?
- На сколько кузнечиков больше, чем стрекоз?

- Кого больше - бабочек или жуков?
- На сколько жуков больше, чем бабочек?

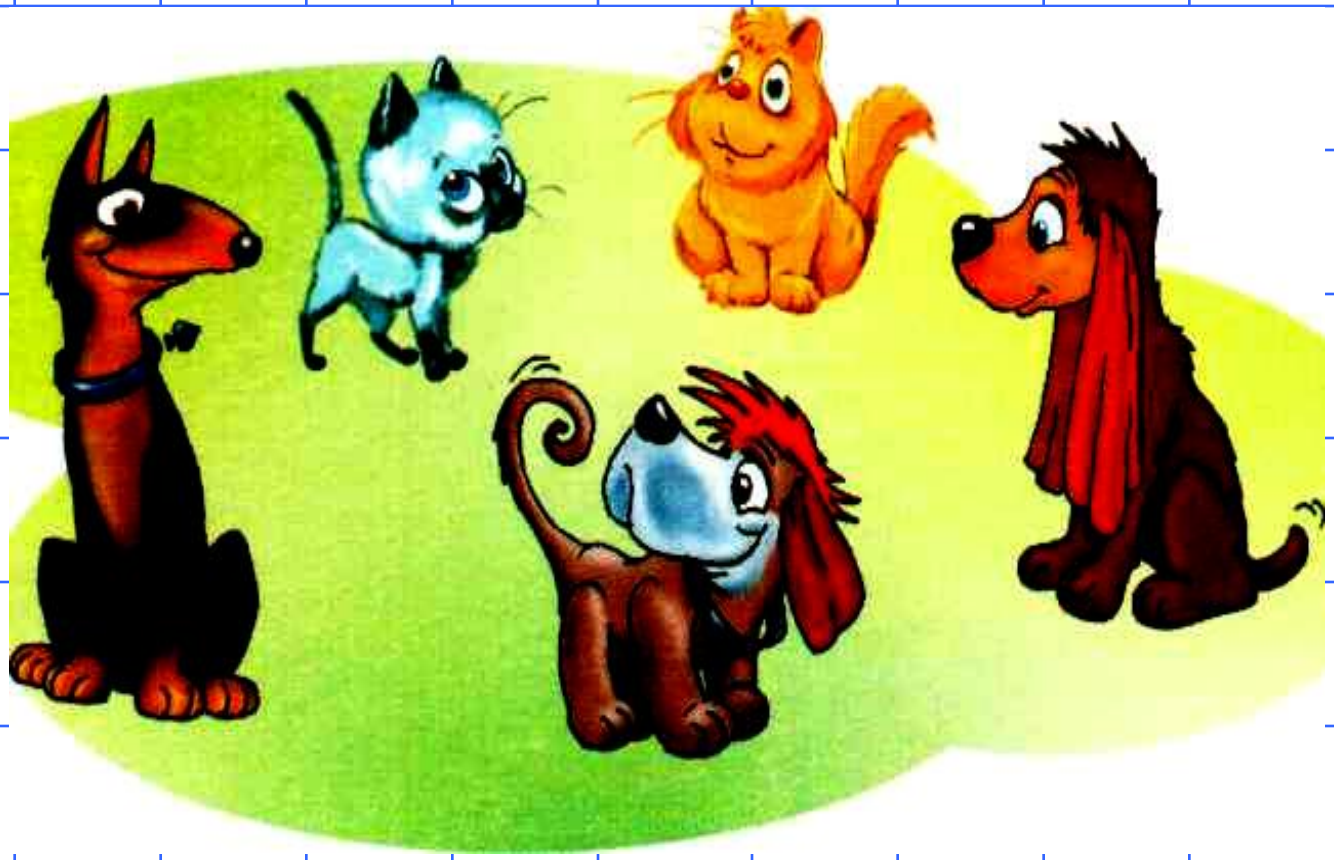

- Кого больше - котят или щенков?
- На сколько щенков больше, чем котят?